Welk cijfer ontbreekt er?

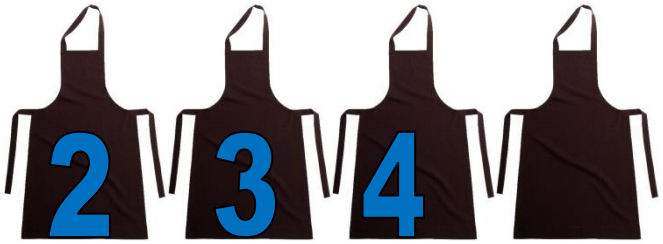

9	5	7	2

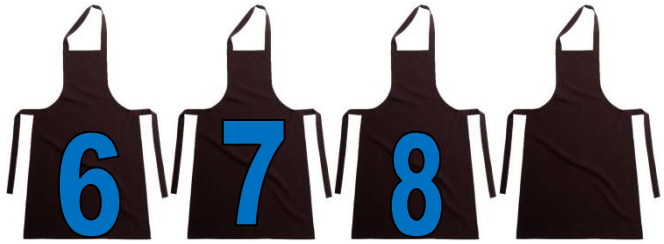

5	3	9	4

Welk cijfer ontbreekt er?

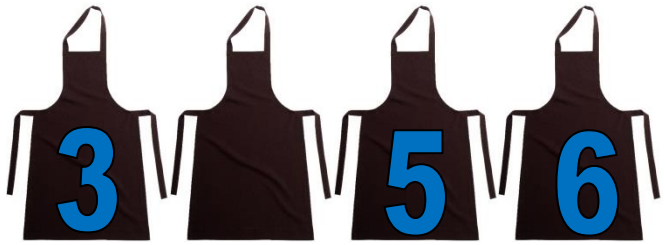

7	2	8	4

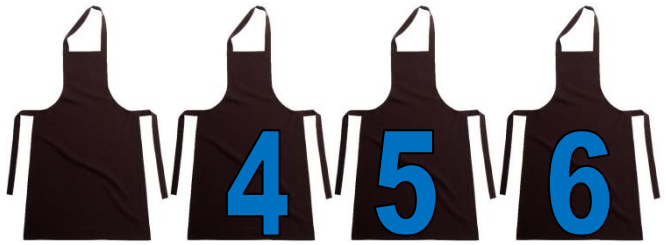

3	7	8	1

Welk cijfer ontbreekt er?

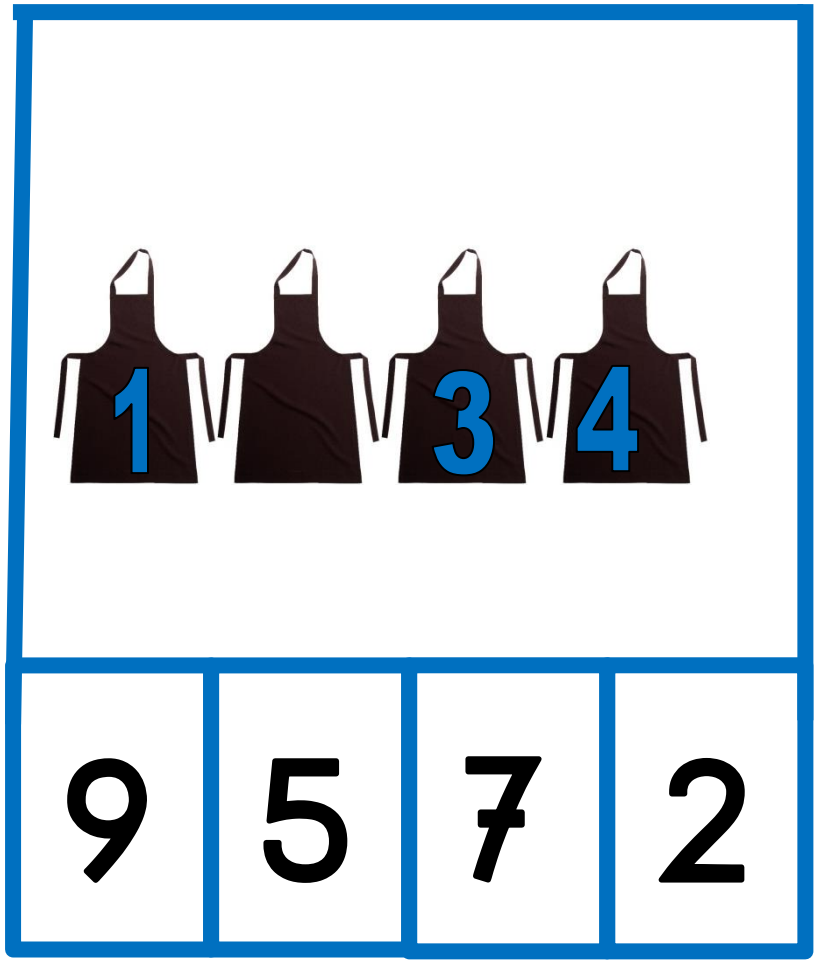

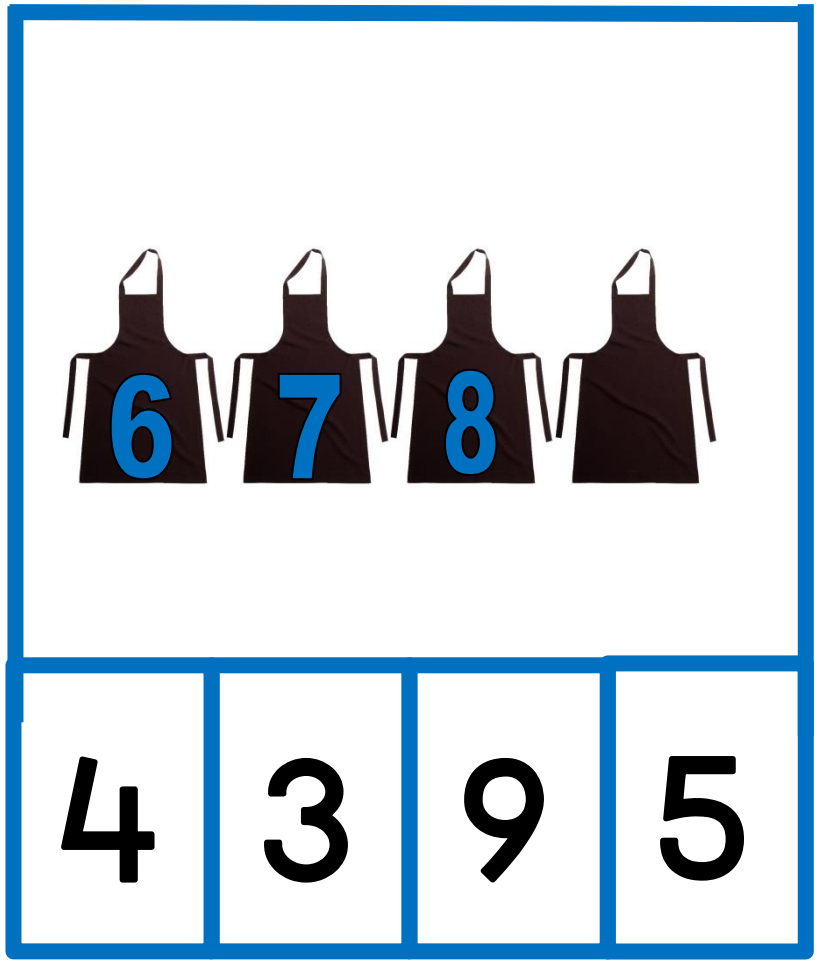

Welk cijfer ontbreekt er?

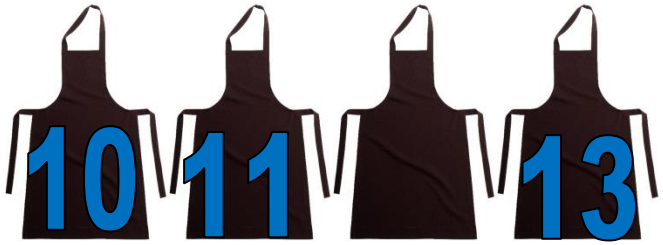

16	14	12	15

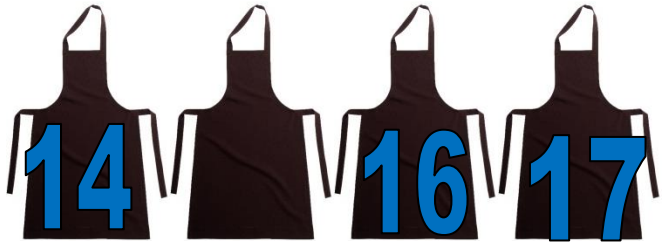

15	18	13	19

Welk cijfer ontbreekt er?

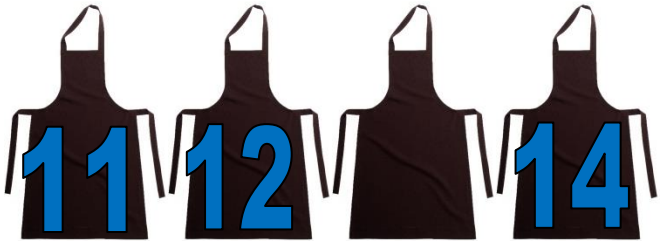

15	13	11	16

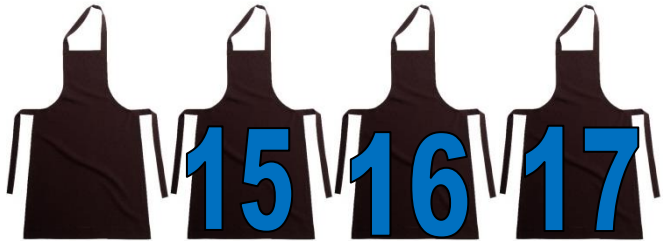

18	14	19	13

Welk cijfer ontbreekt er?

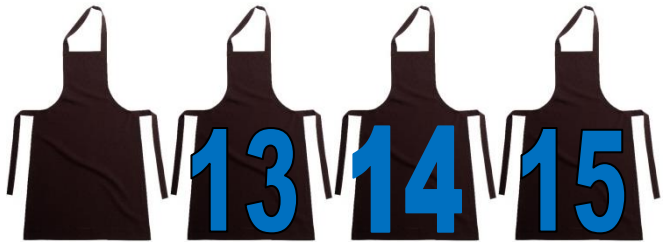

18	12	16	11

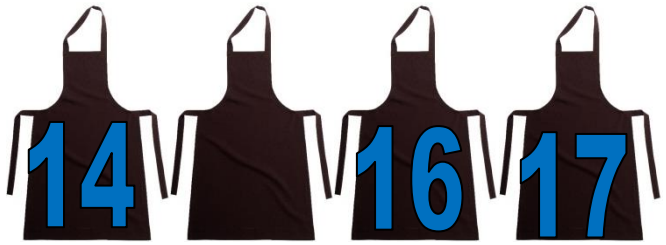

12	18	15	13