Welk getal ontbreekt er?

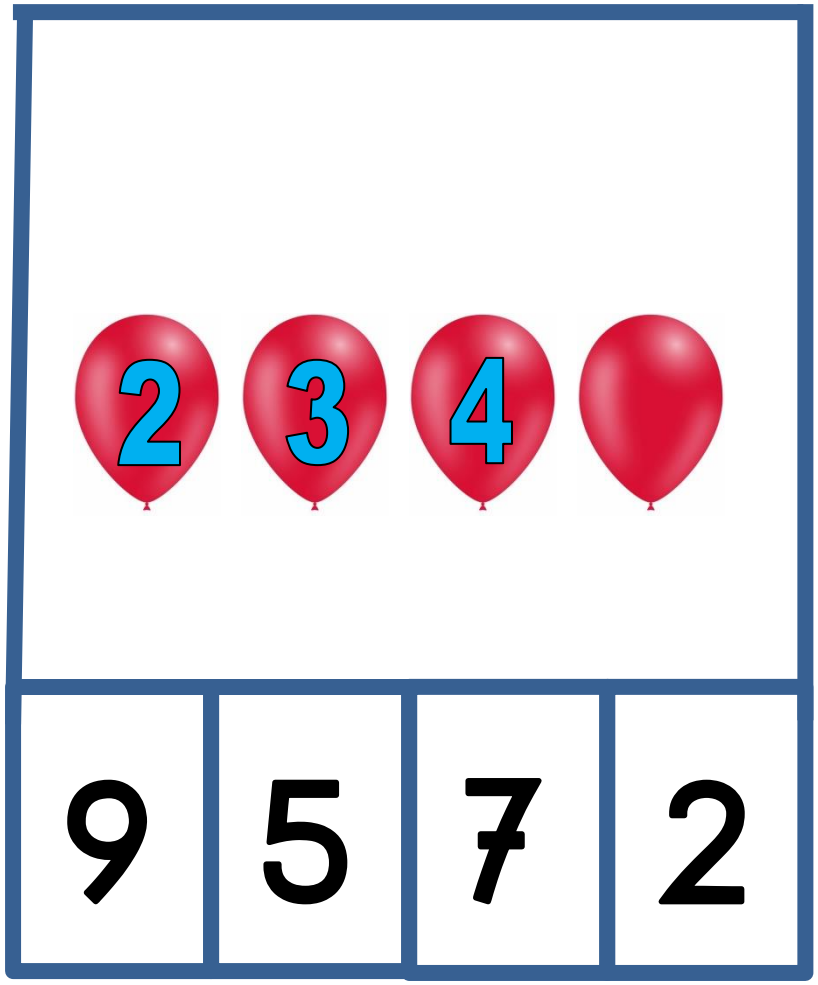

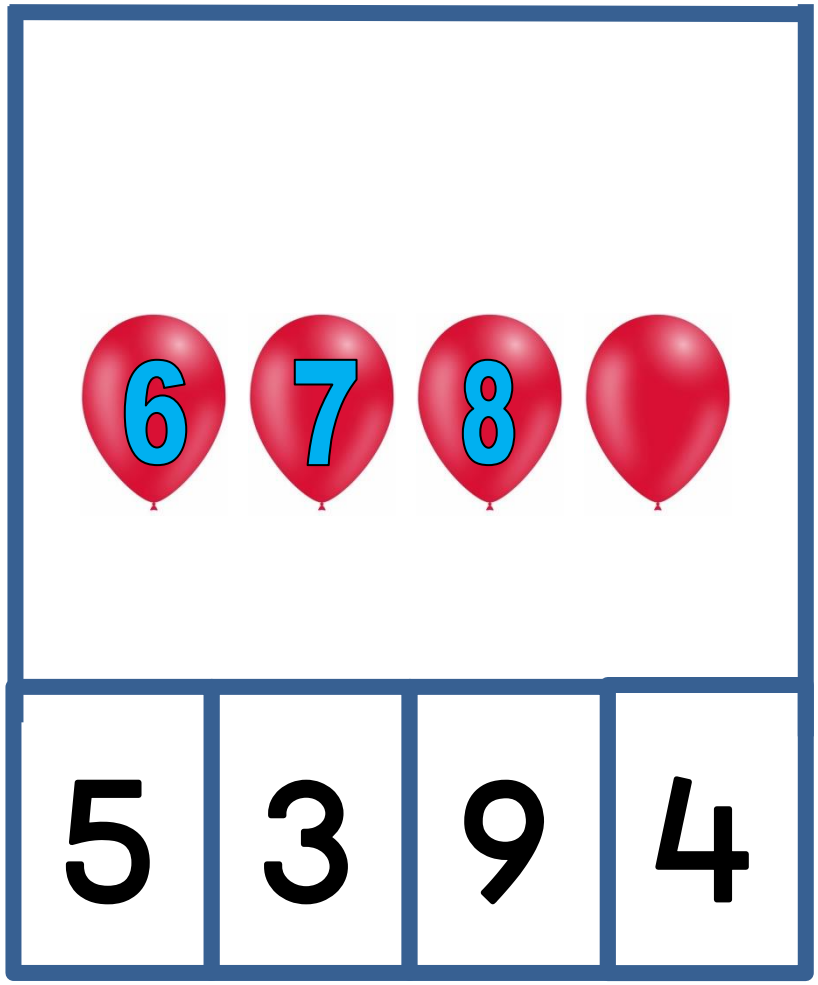

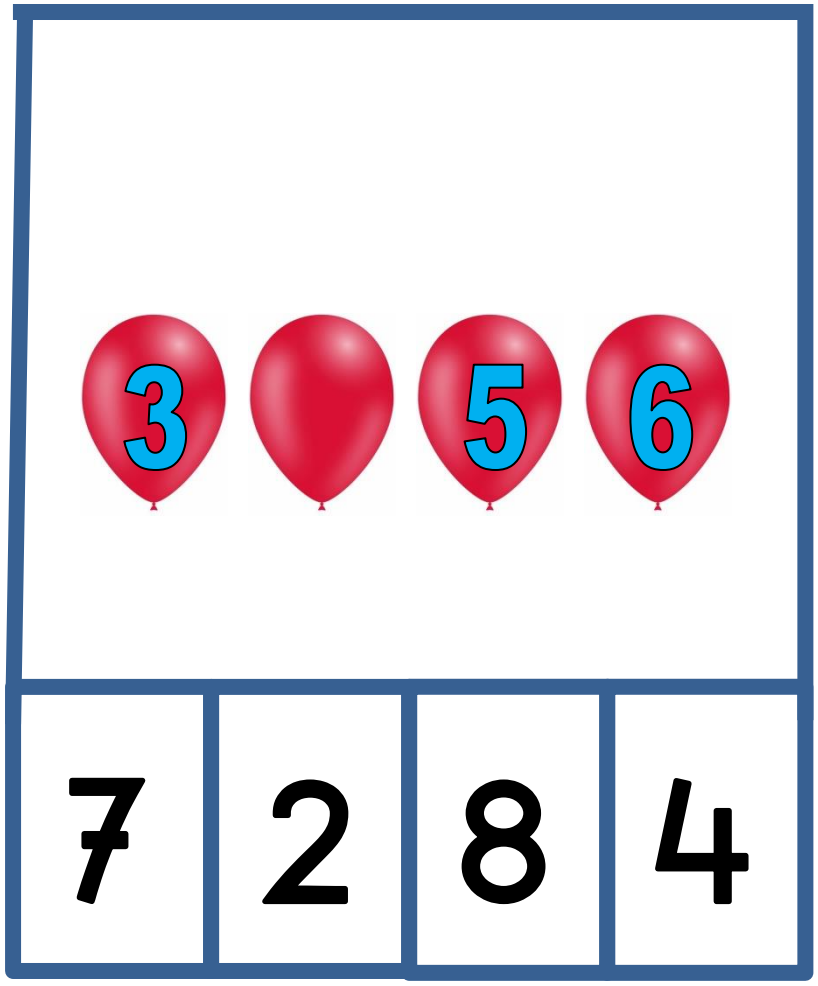
3
5
6
7
2
8
4

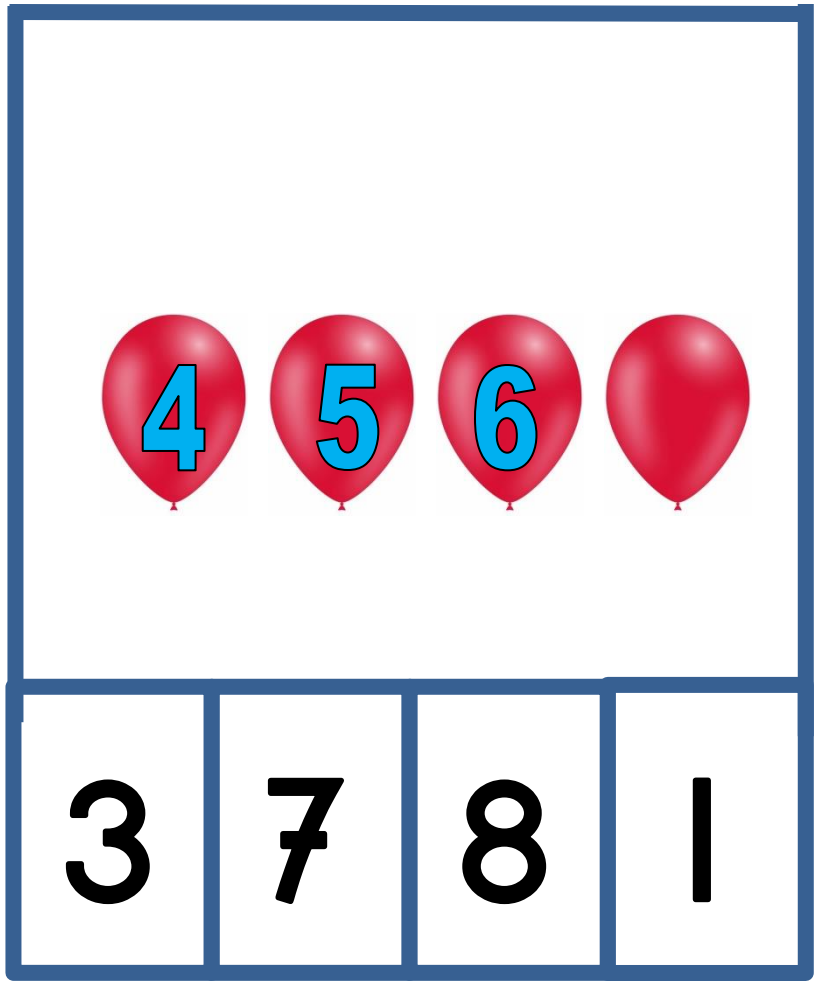
4
5
6
3
7
8
1

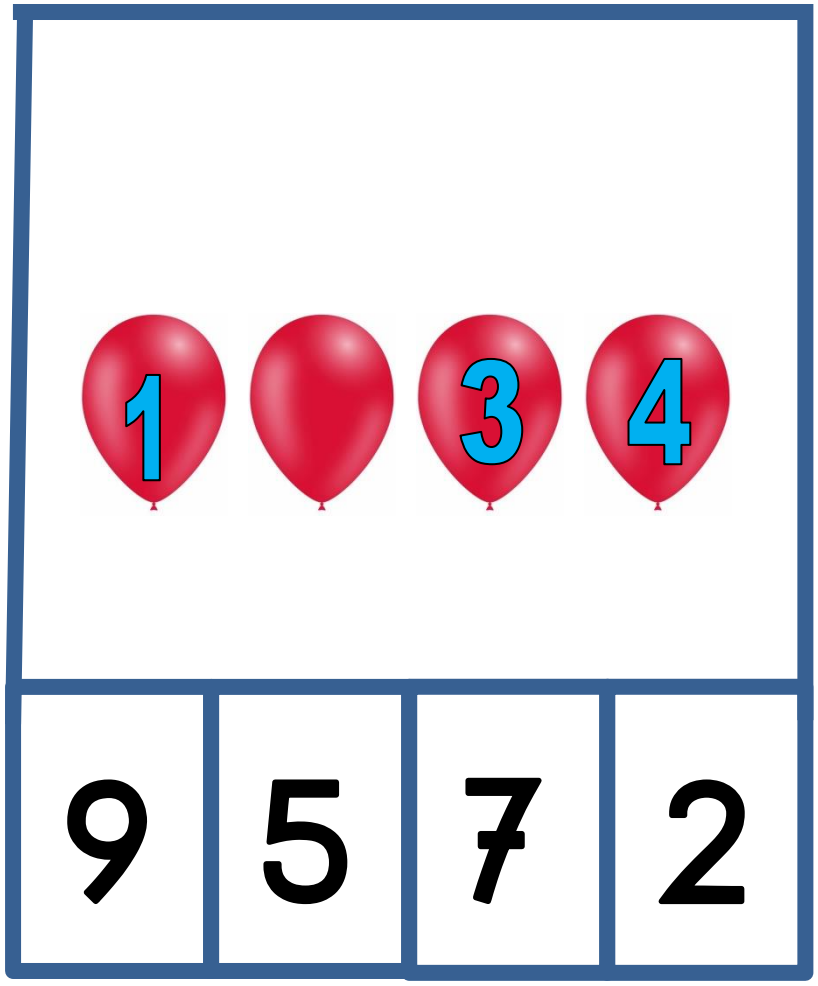
1
3
4
9
5
7
2

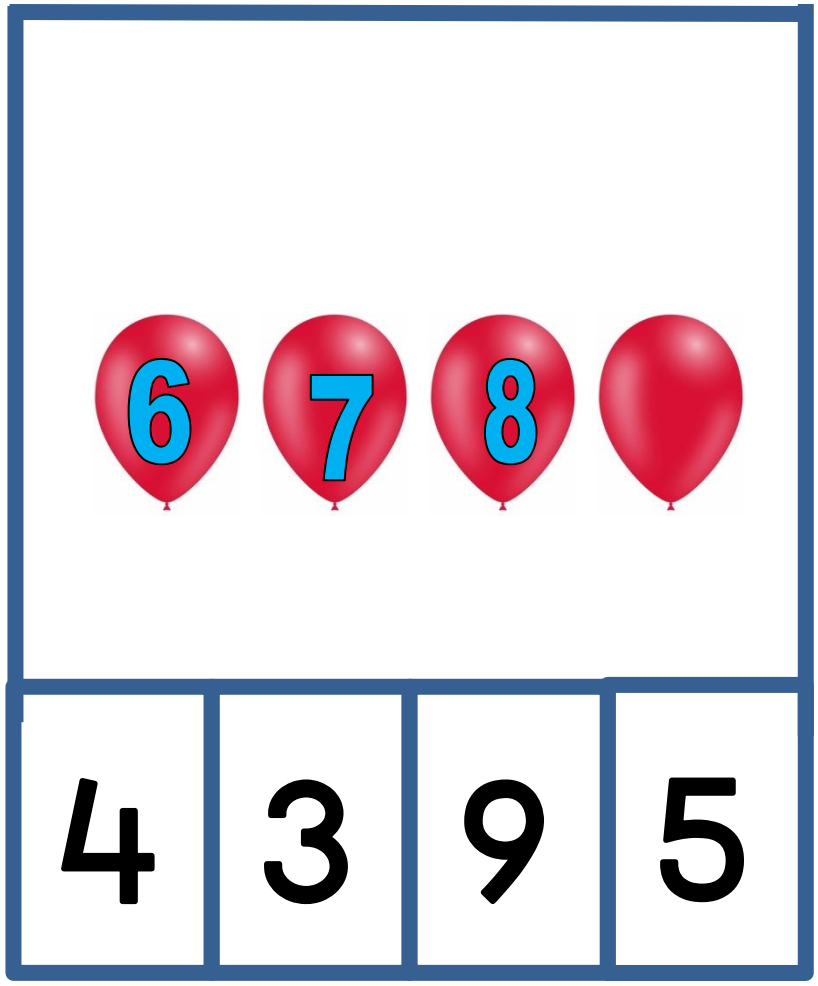
6
7
8
4
3
9
5

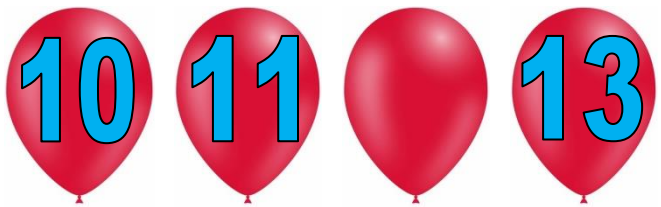

16	14	12	15

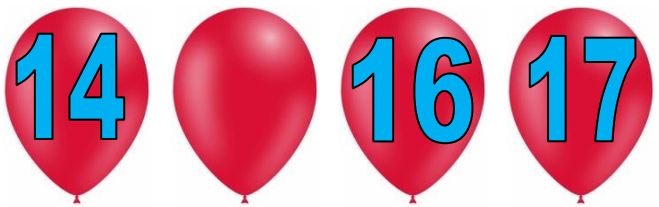

15	18	13	19

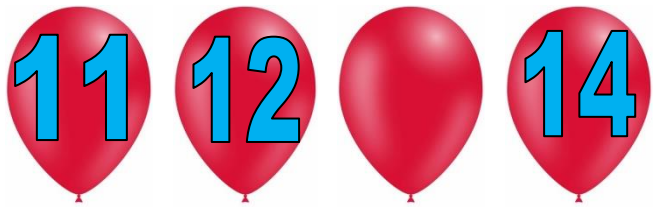

15	13	11	16

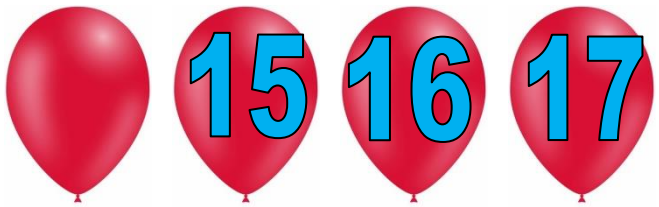

18	14	19	13

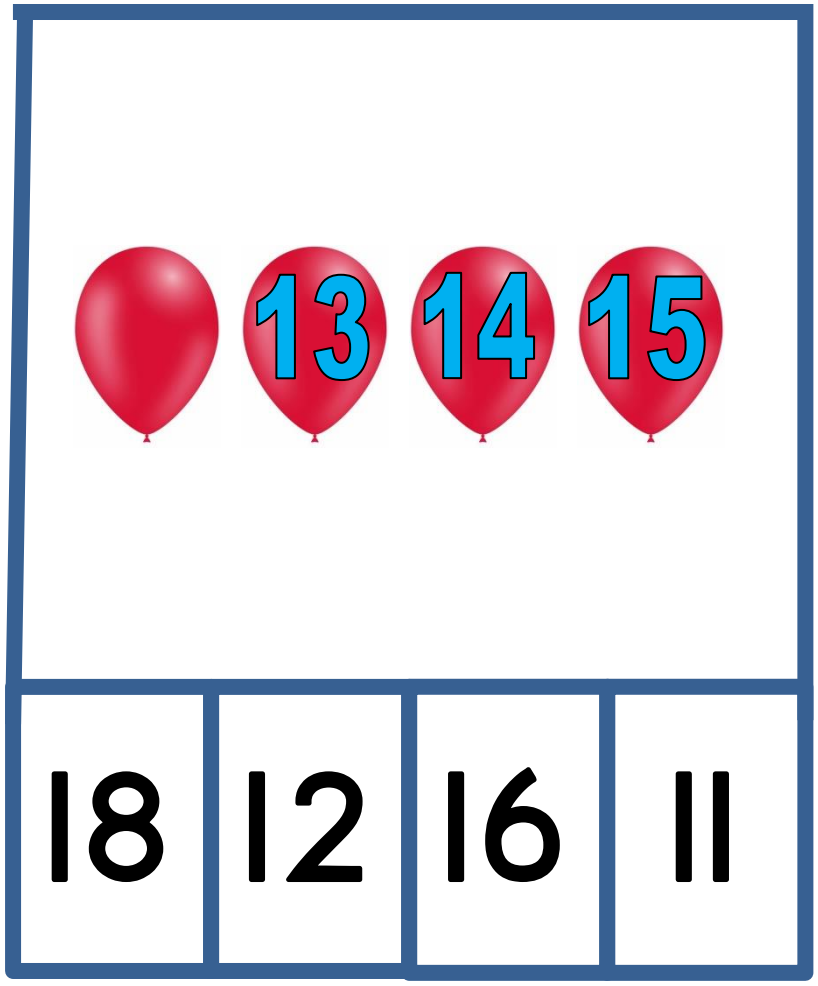
13
14
15
18
12
16
11

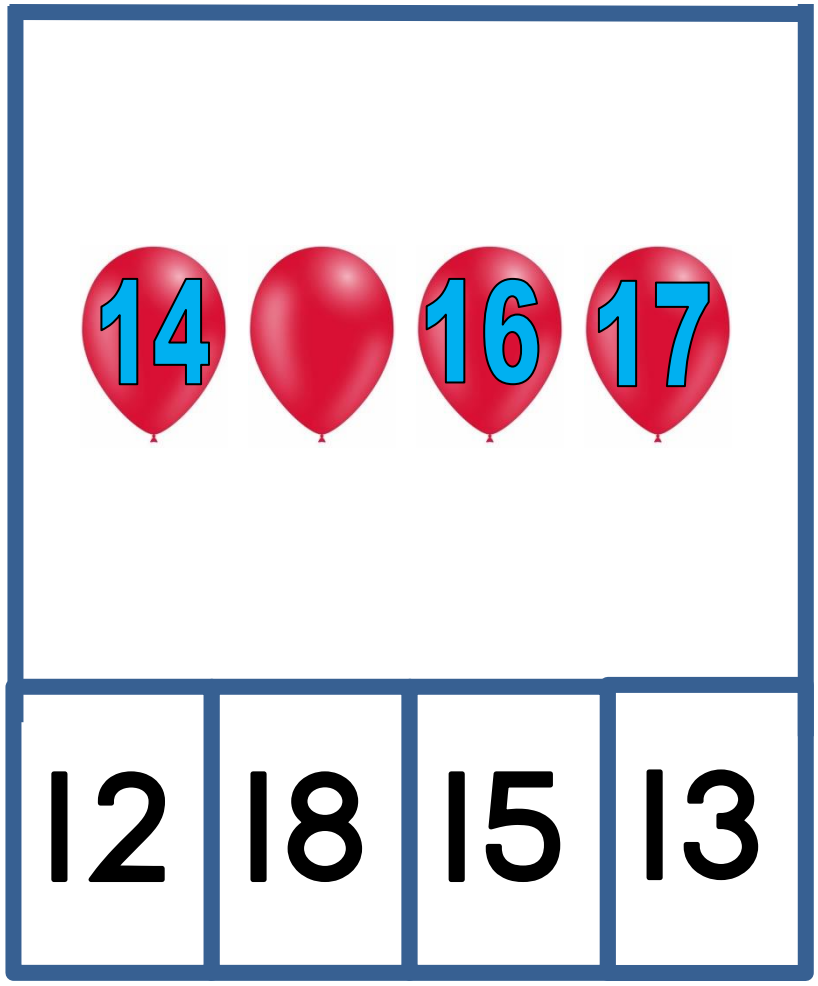
14
16
17
12
18
15
13