hoeveel zijn het?

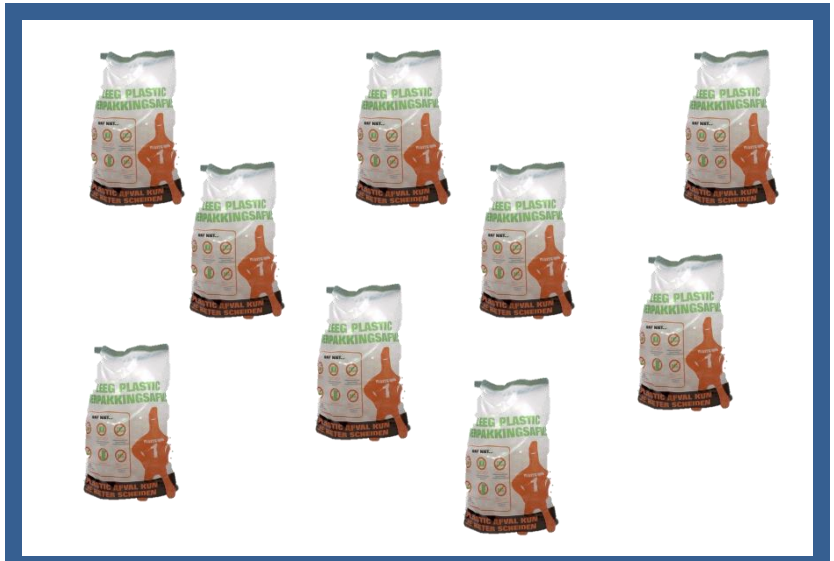

10	12	9

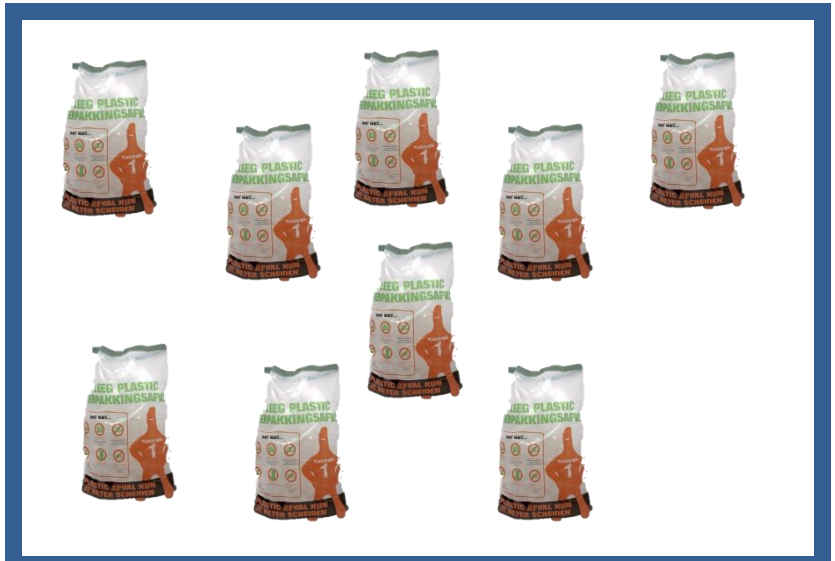

12	10	11

hoeveel zijn het?

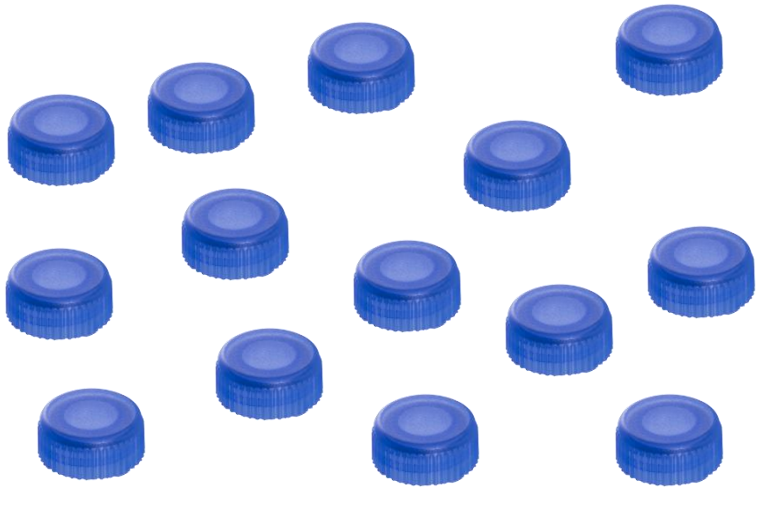

13	12	14

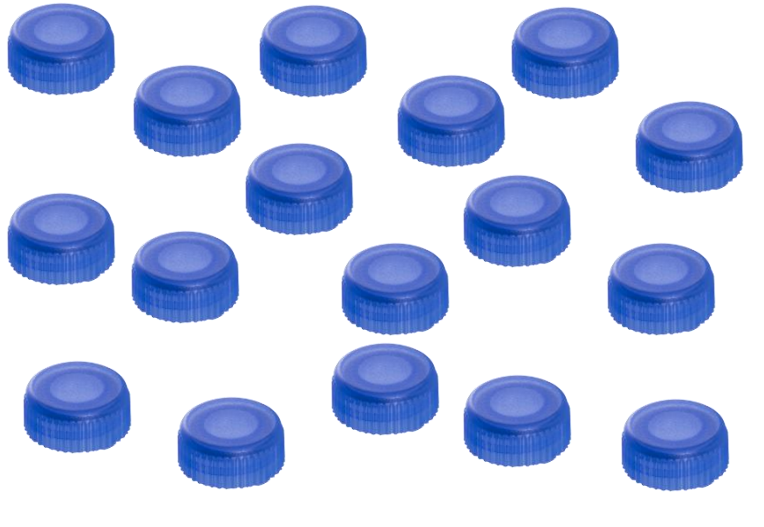

16	18	17

hoeveel zijn het?

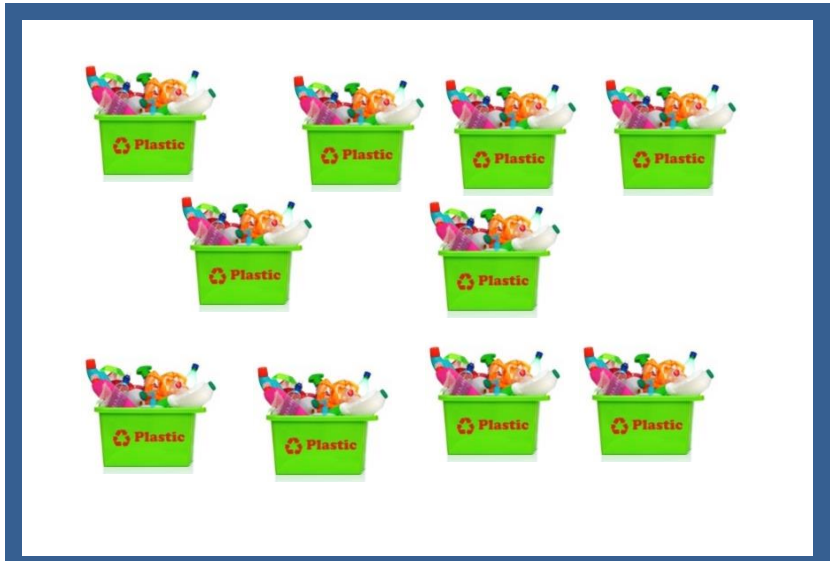

10	12	14

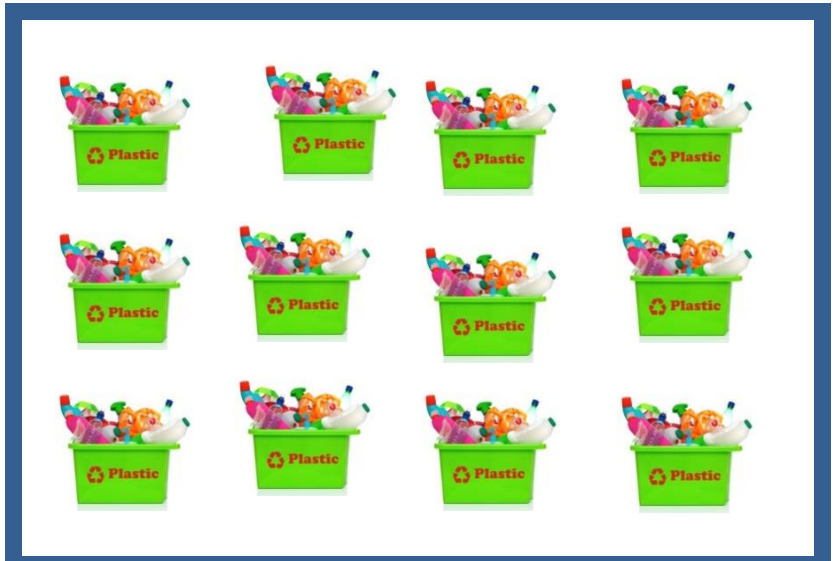

14	13	12

hoeveel zijn het?

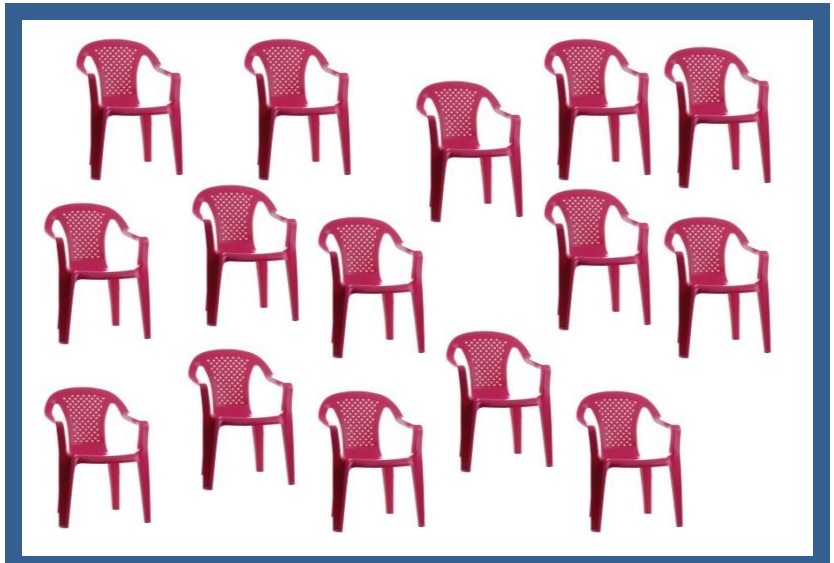

13	15	14

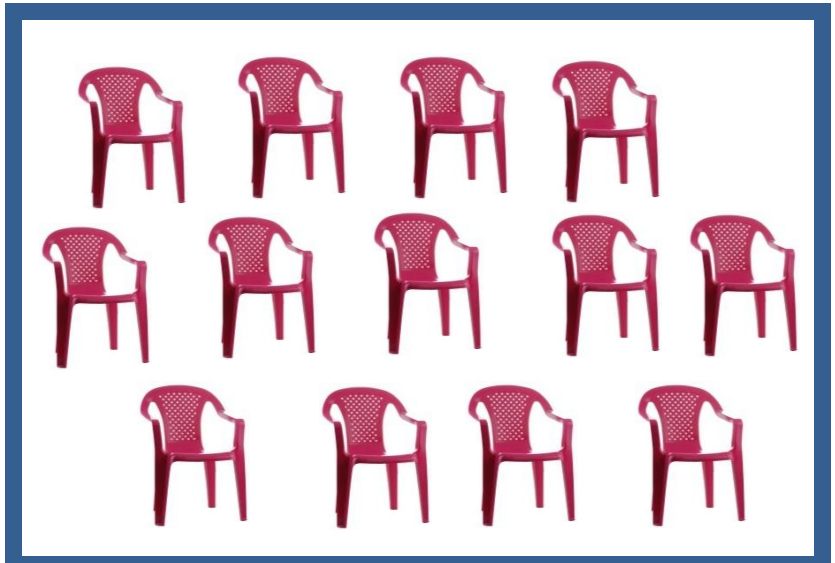

14	12	13

hoeveel zijn het?

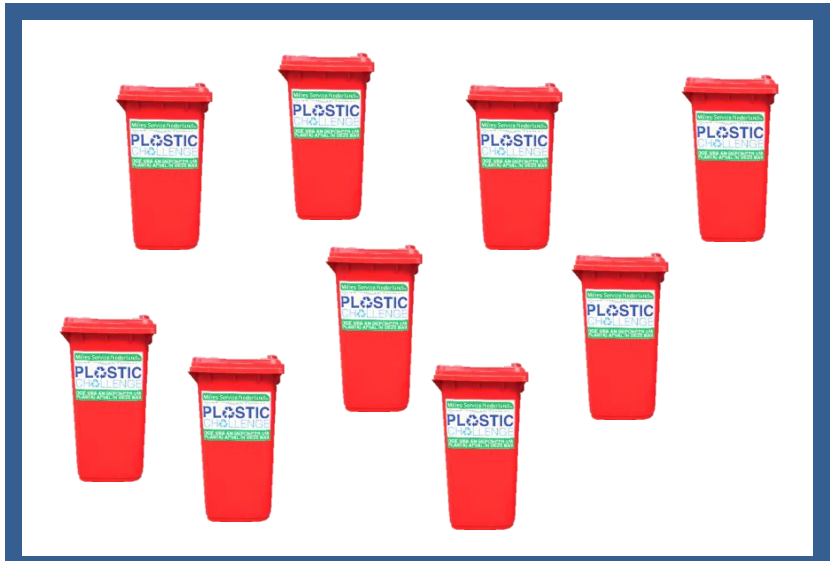

9	12	8

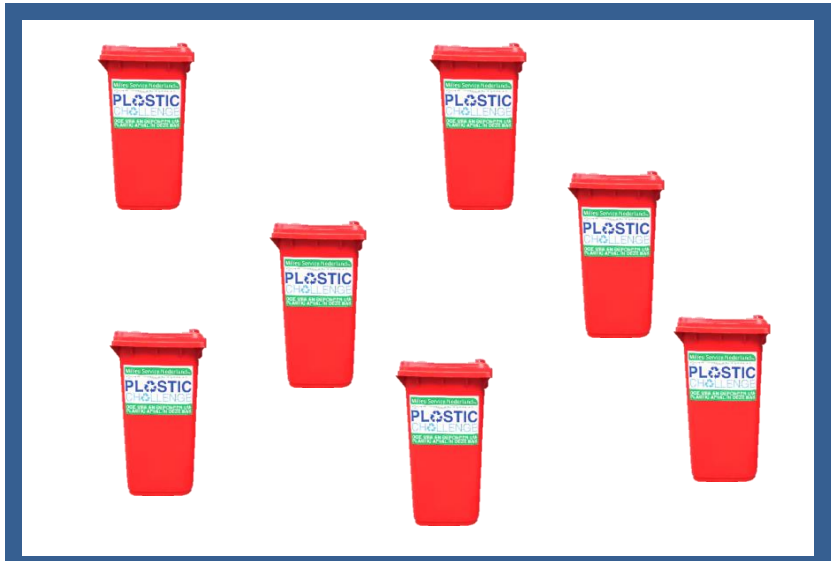

8	6	7

hoeveel zijn het?

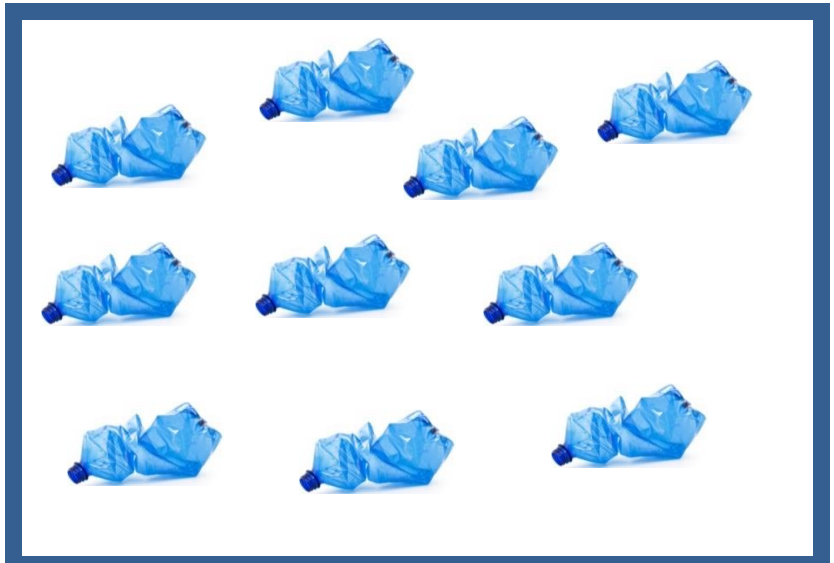

10	13	11

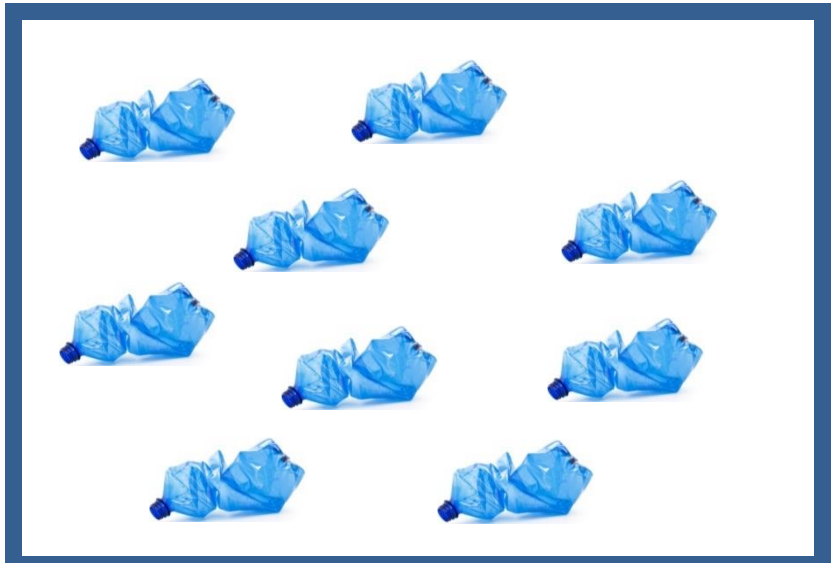

12	9	10