hoeveel zijn het?

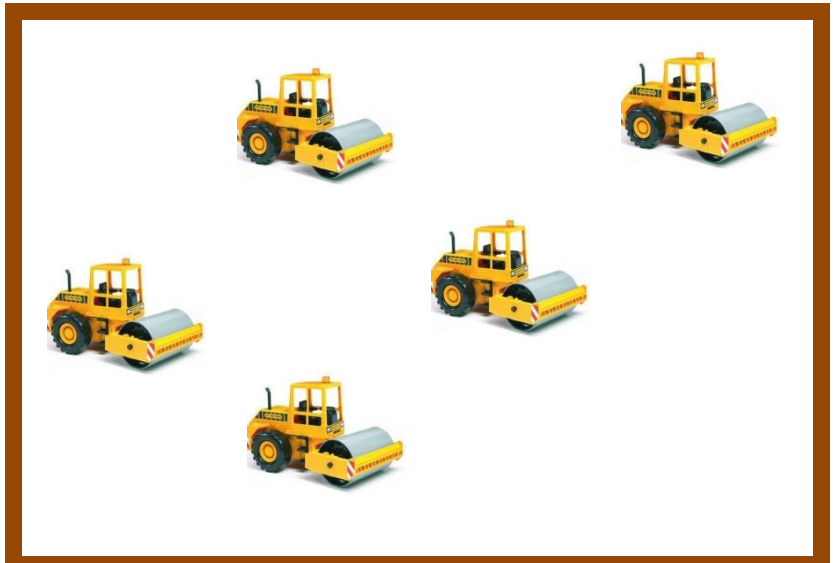

7	5	3

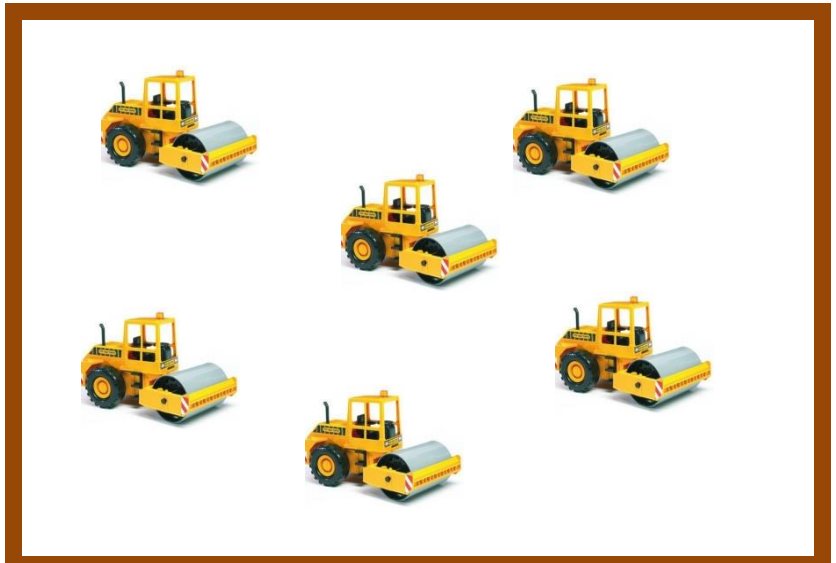

2	9	6

hoeveel zijn het?

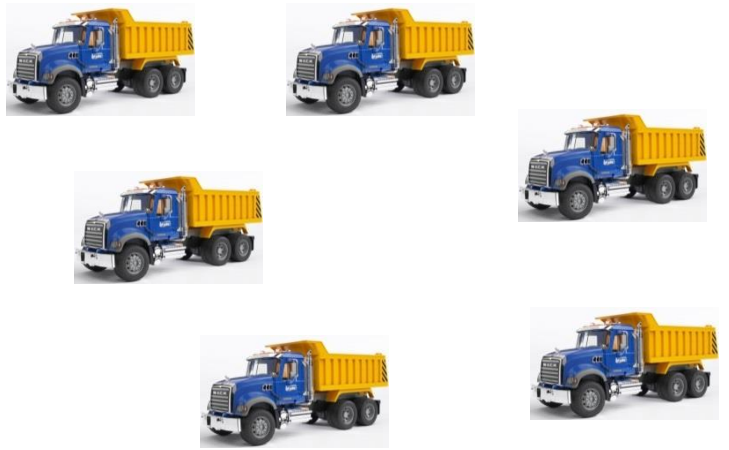

3	5	6

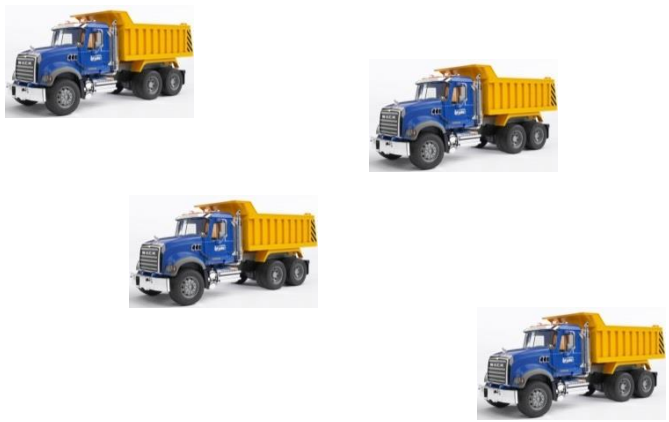

4	6	3

hoeveel zijn het?

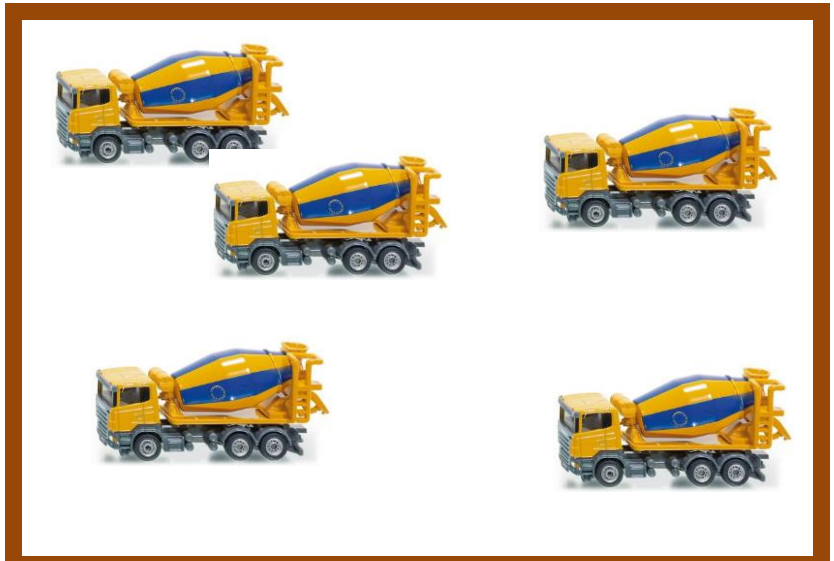

5	9	2

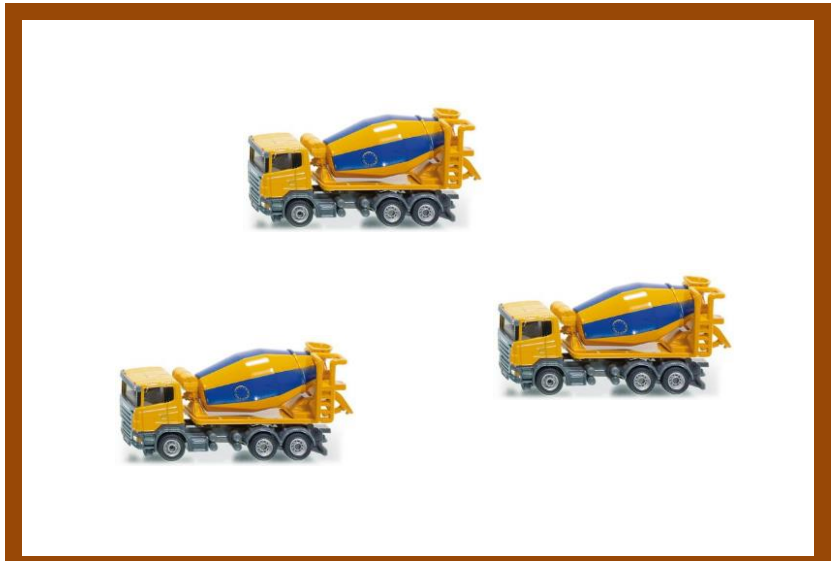

6	3	9

hoeveel zijn het?

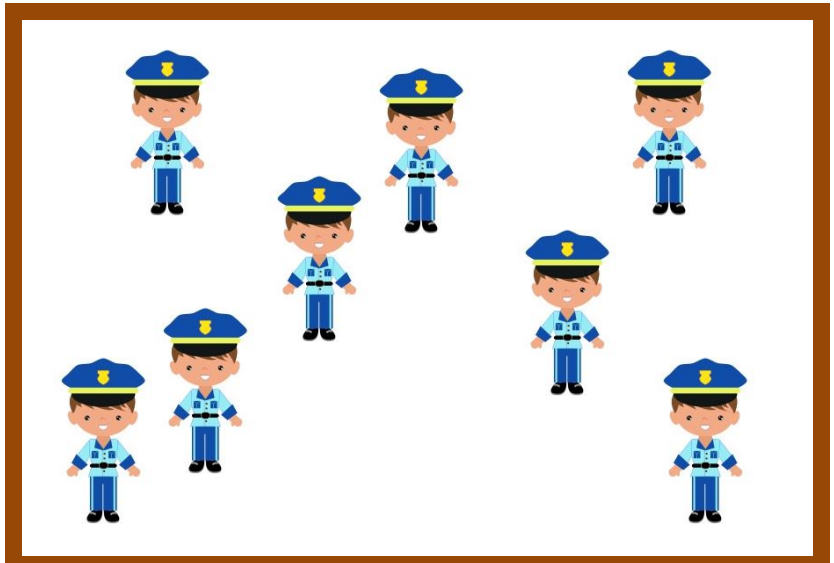

8	5	9

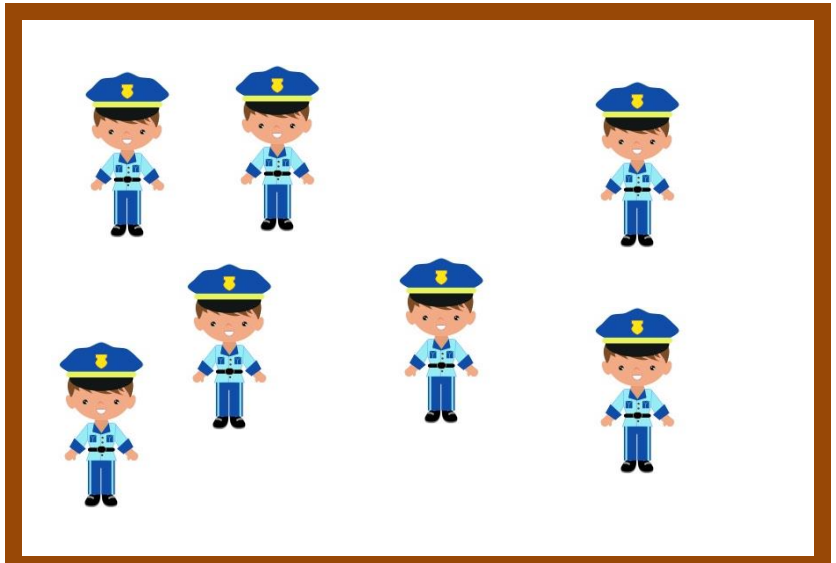

8	3	7

hoeveel zijn het?

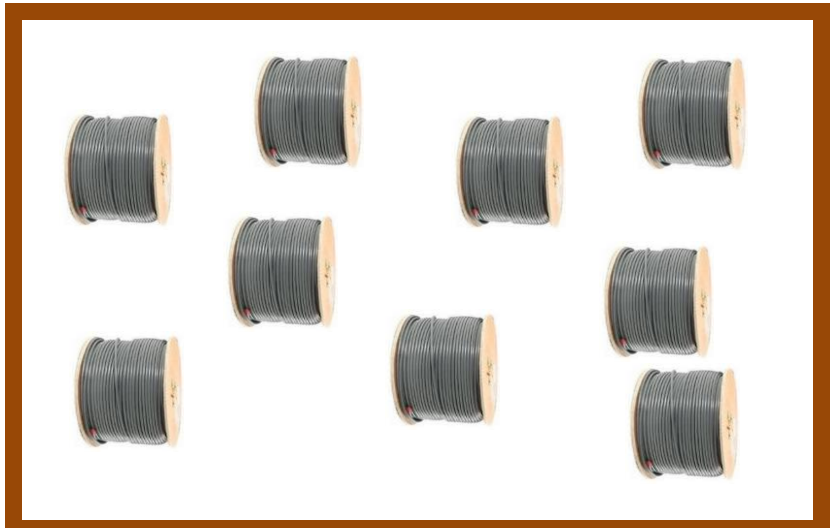

6	9	4

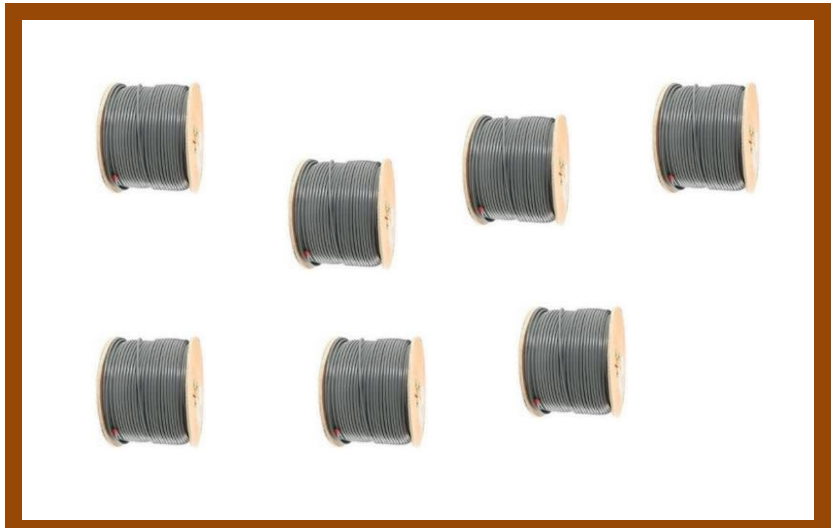

7	5	9

hoeveel zijn het?

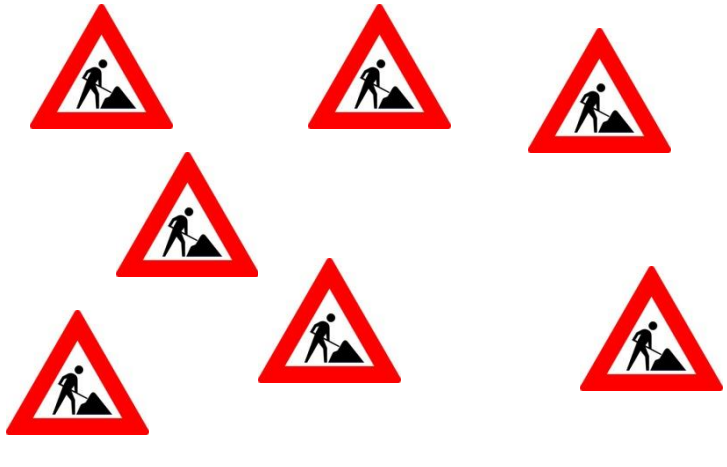

7	9	4

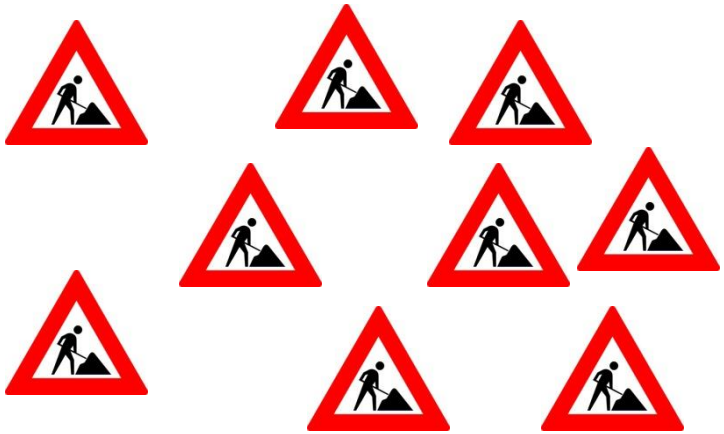

8	5	9