oefening noem de buurgetallen 1 - 20

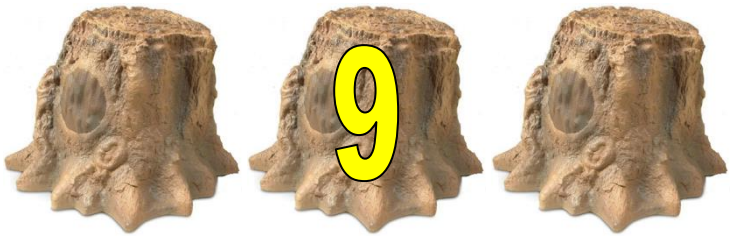

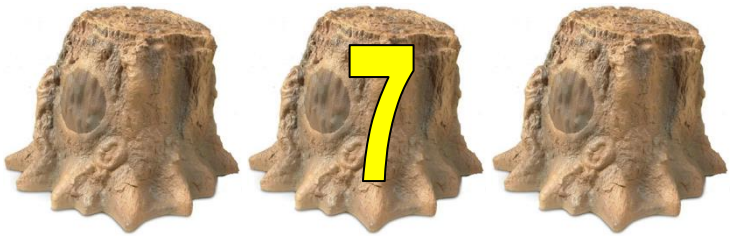

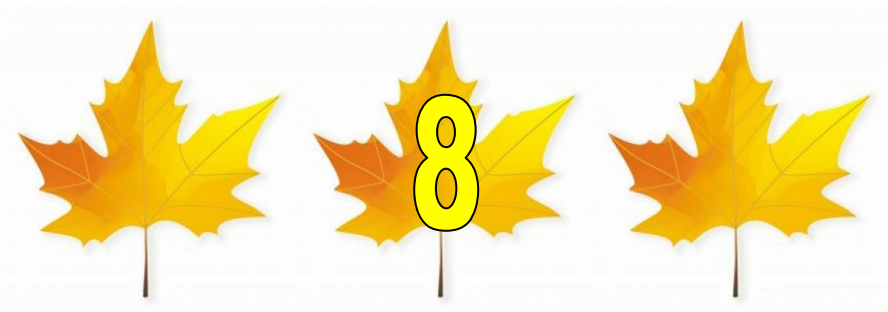
8

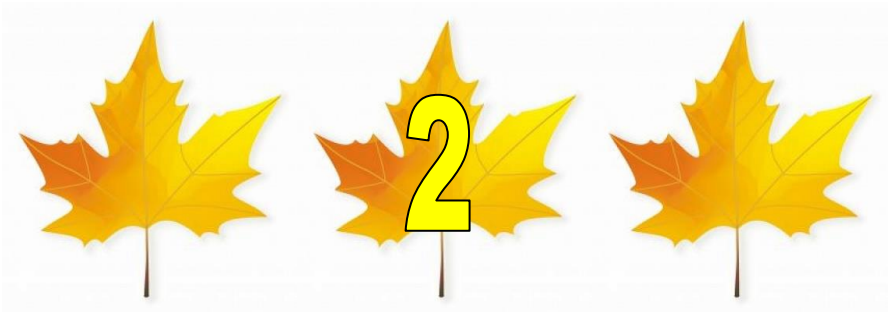
2

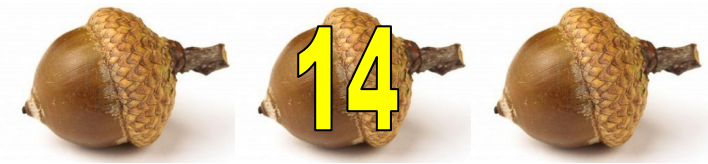
14

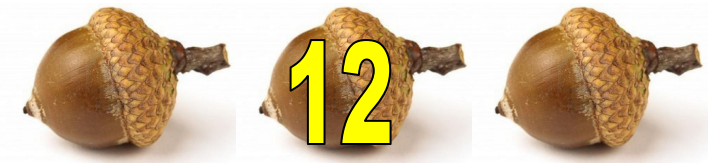
12

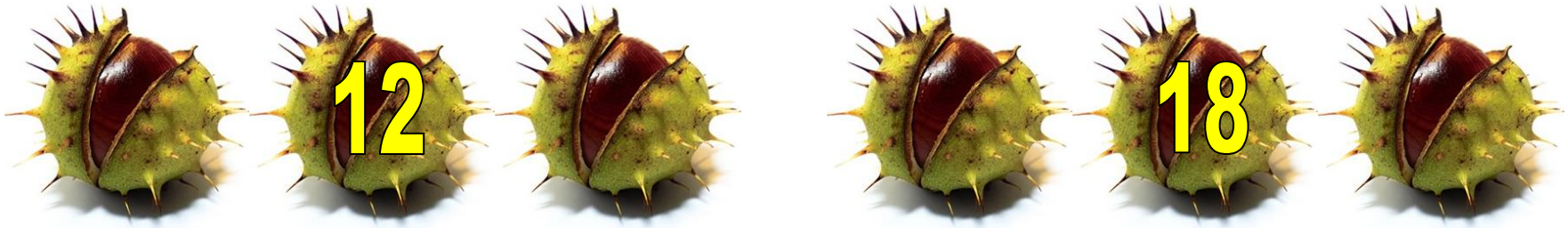
12
18

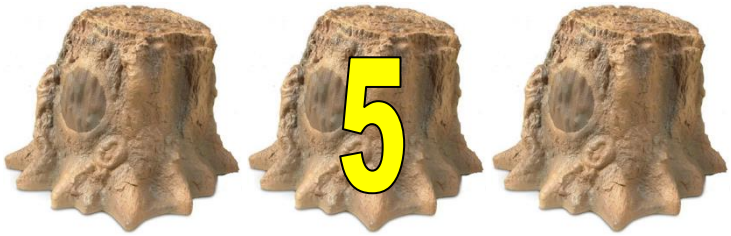
5

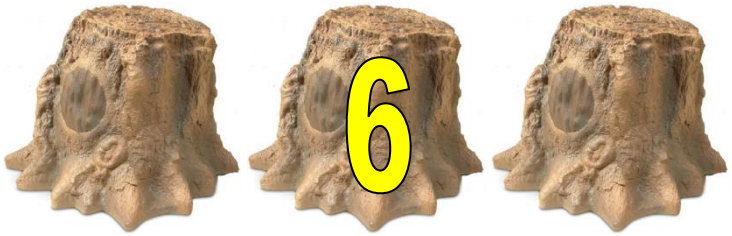
6

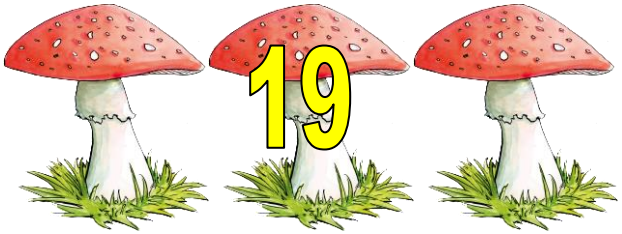
19

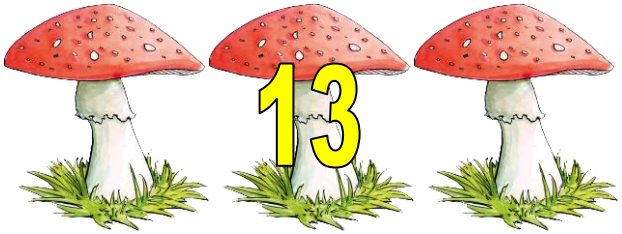
13

oefening doortellen: welke cijfers staan ervoor of komen er na?

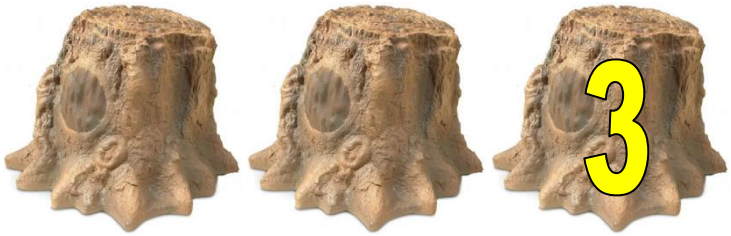

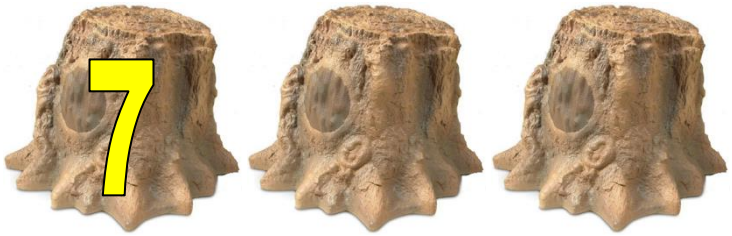

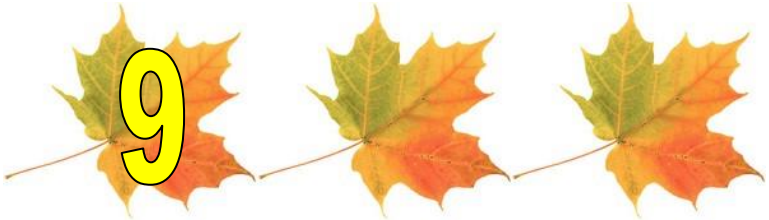
9

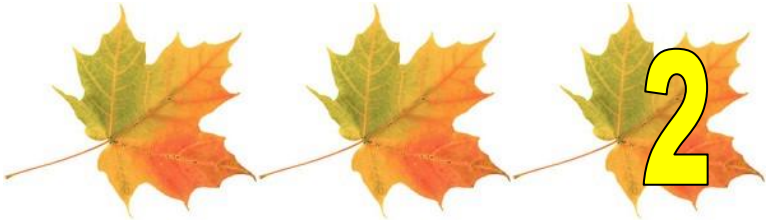
2

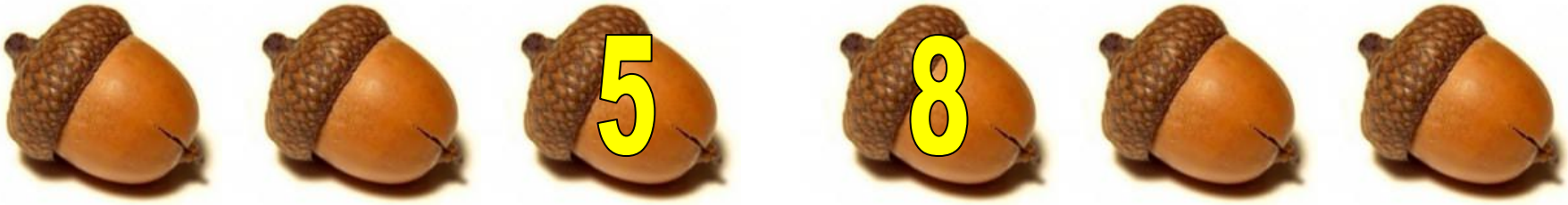
5
8

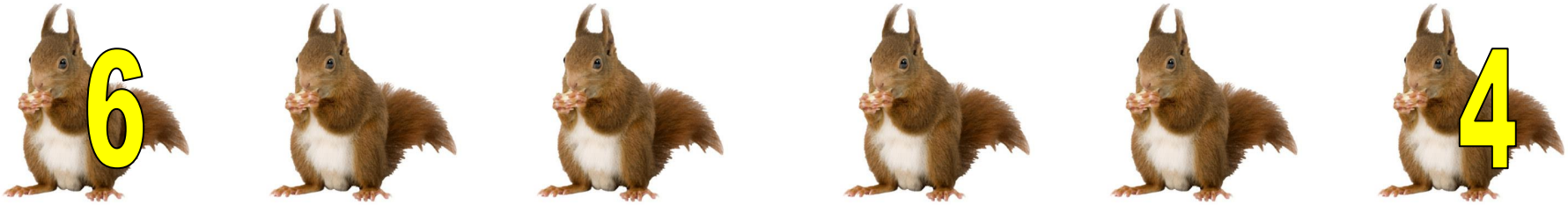
6
4

oefening hoeveel dennenappels liggen onder de boom?

8

4

7

5

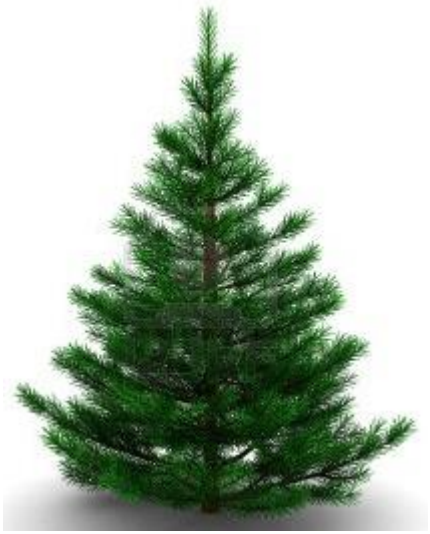

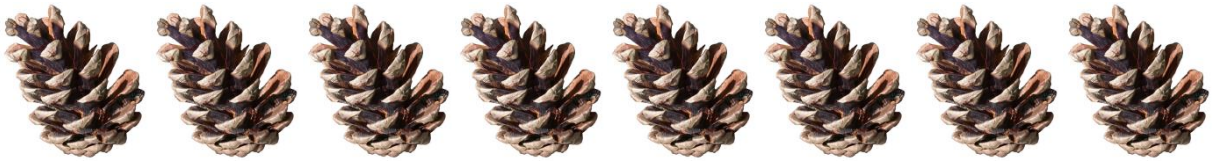

3

9

2

7

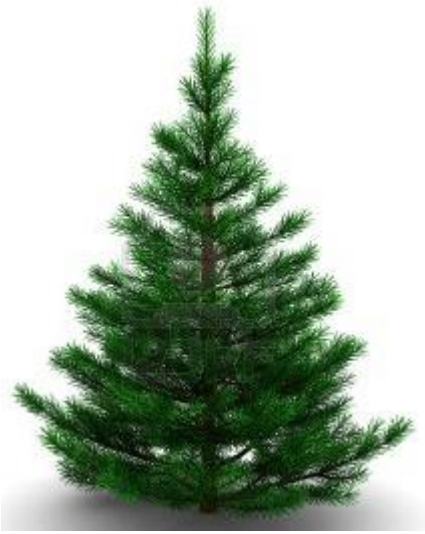

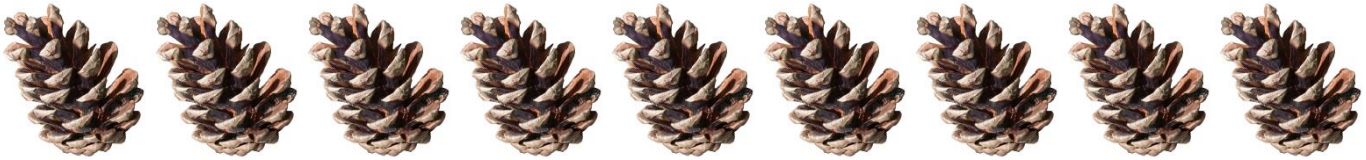

8

4

6

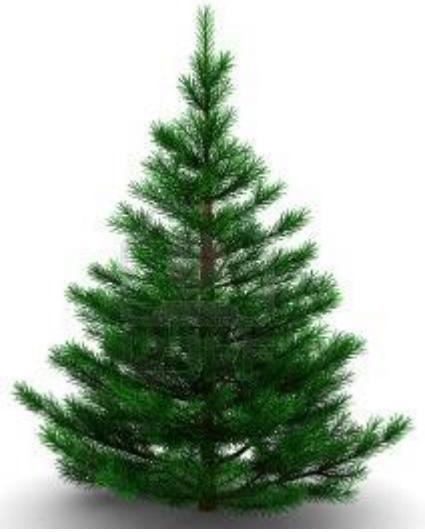

2

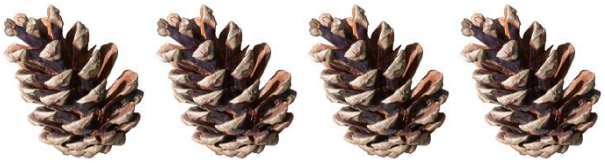

3

6

9

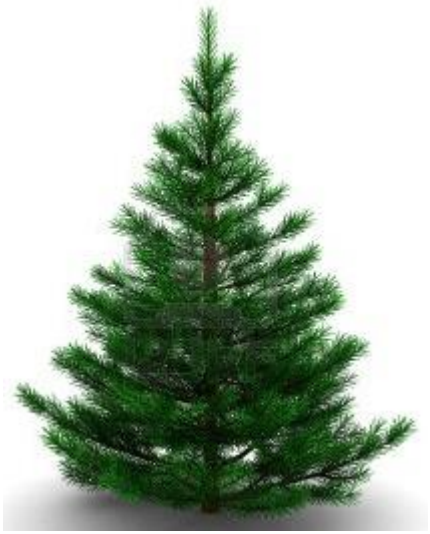

4

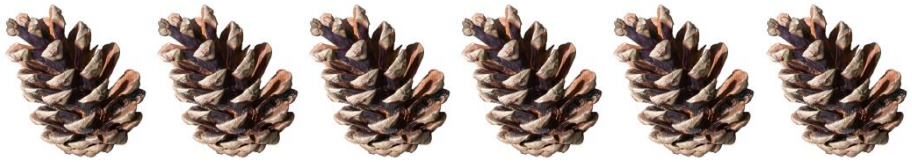

1

7

5

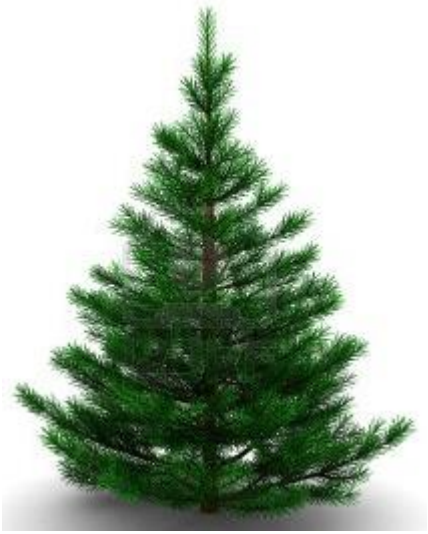

8

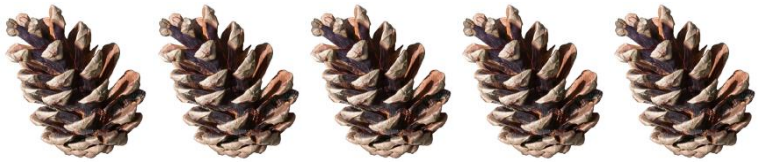

3

4

8

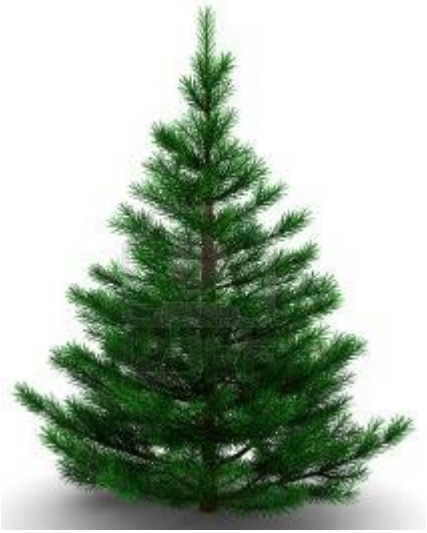

6

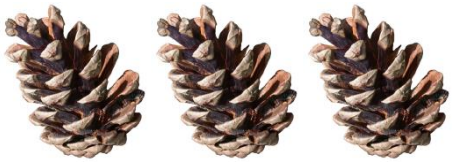

oefening teveel-te weinig-evenveel
in elke boom hoort een specht

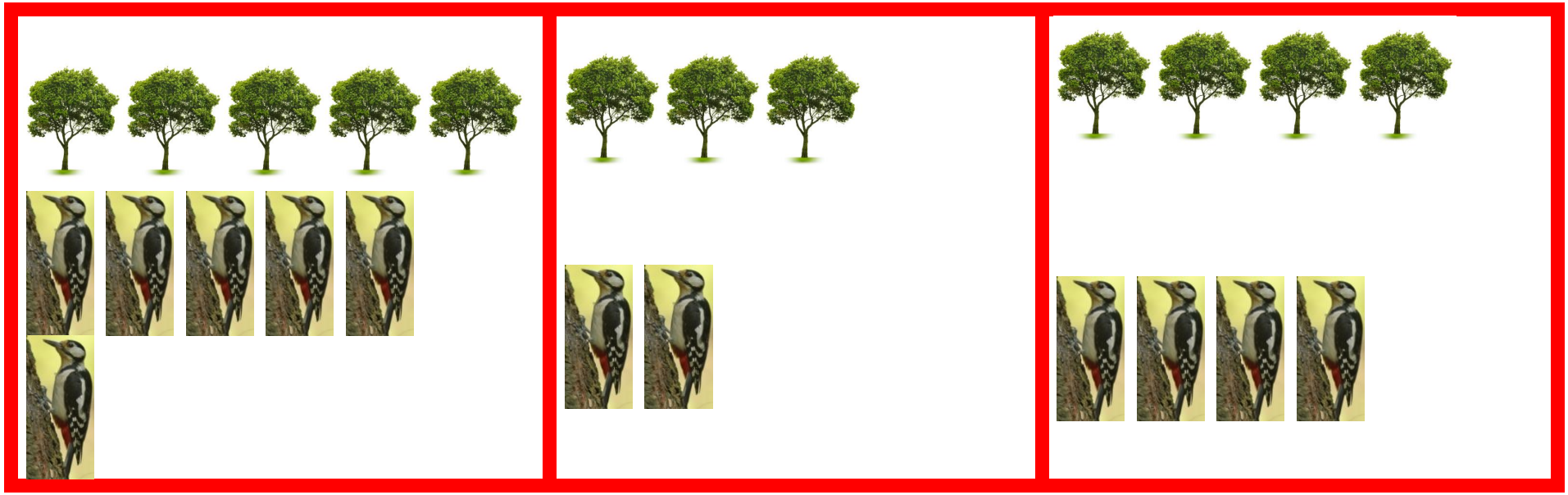

waar is een boom teveel?

waar is een boom te weinig?

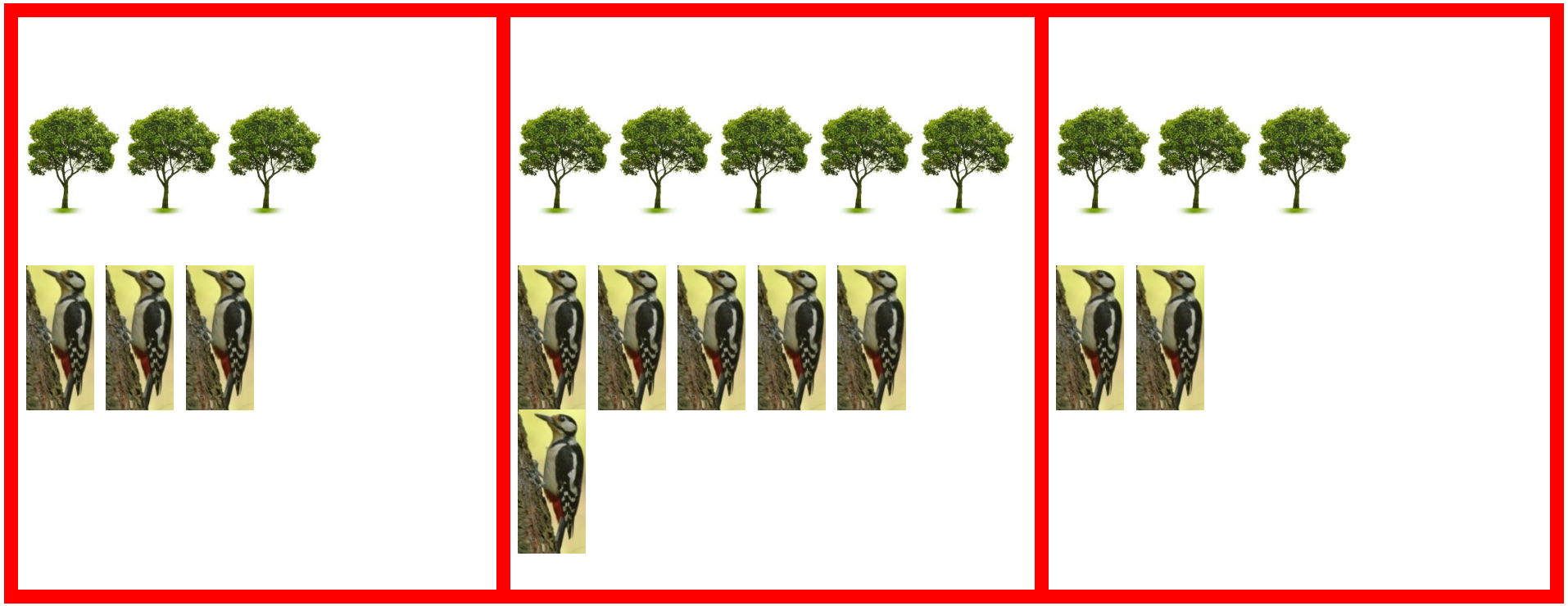

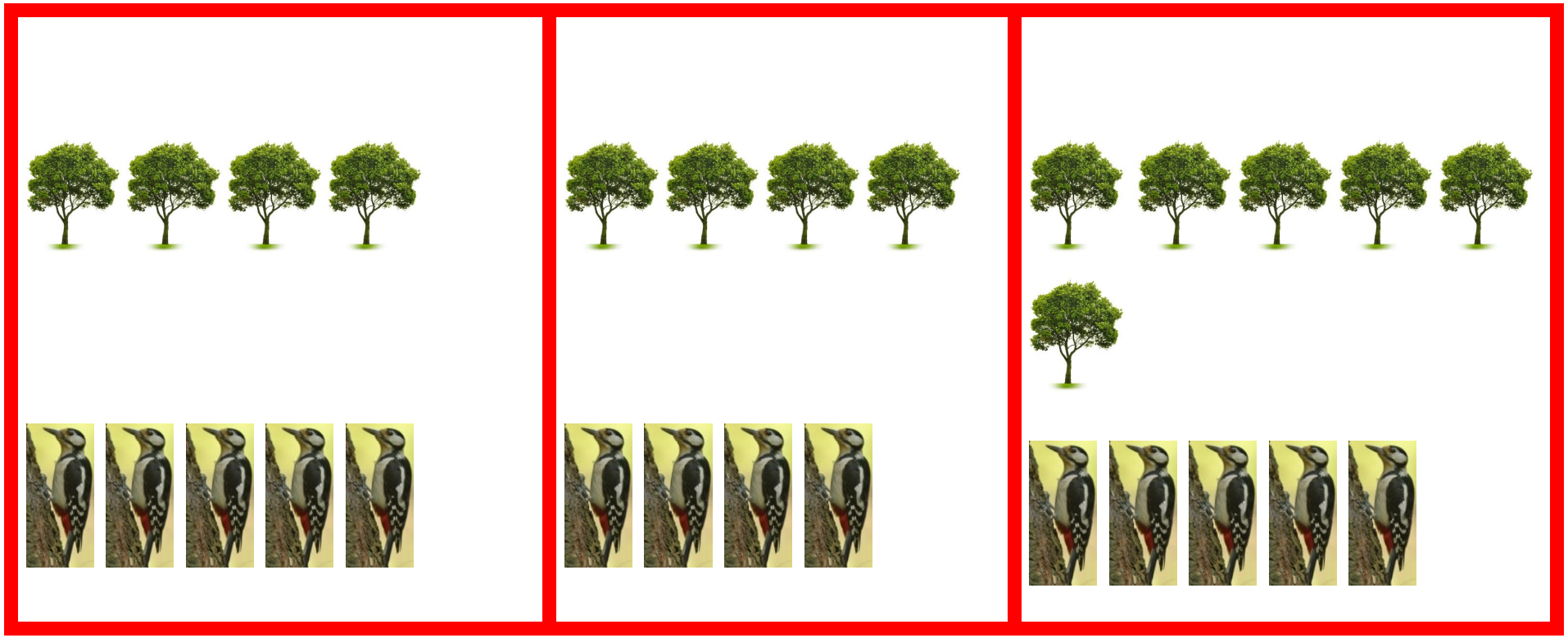

waar zijn er evenveel bomen als spechten?

oefening kleinste en grootste getal

het kleinste getal

5	3	8

het grootste getal

9	4	6

het kleinste getal

19	14	16

het grootste getal

16	13	18

rangtelwoorden

3e

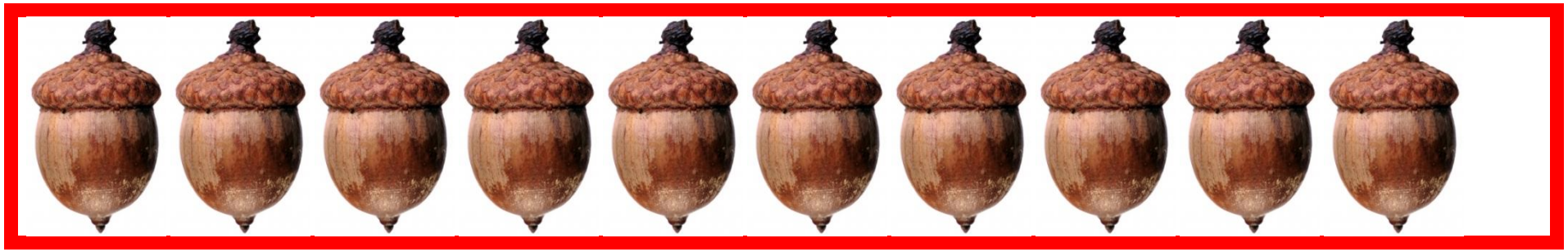

6e

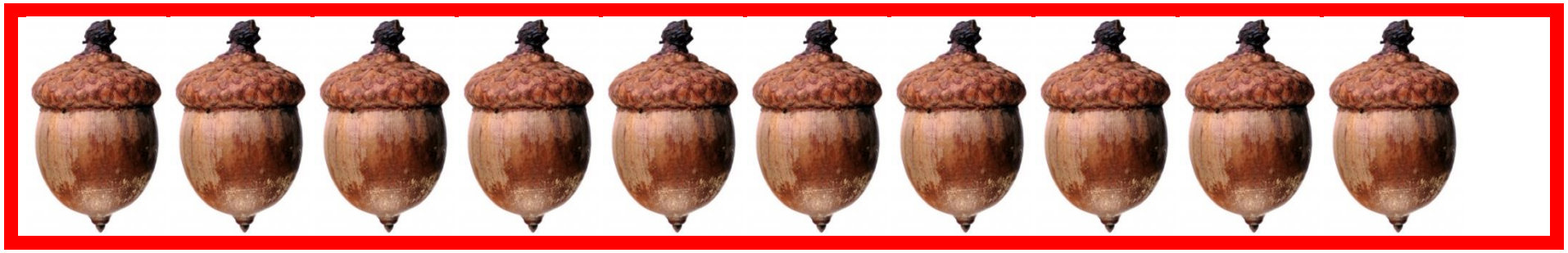

10e

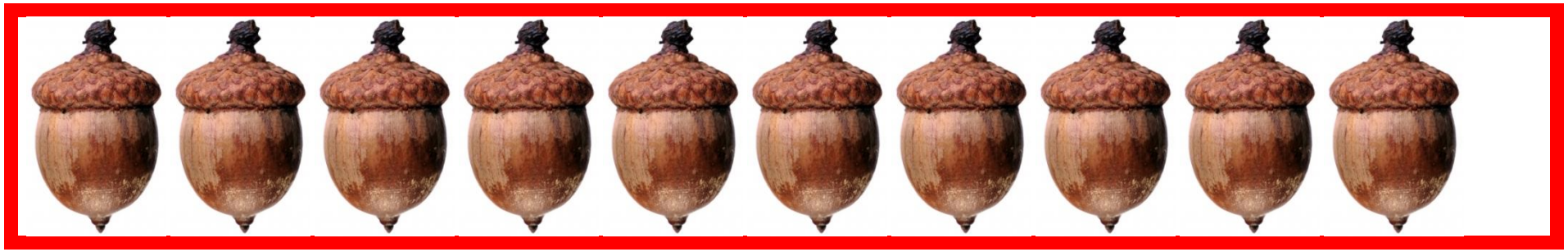

1e

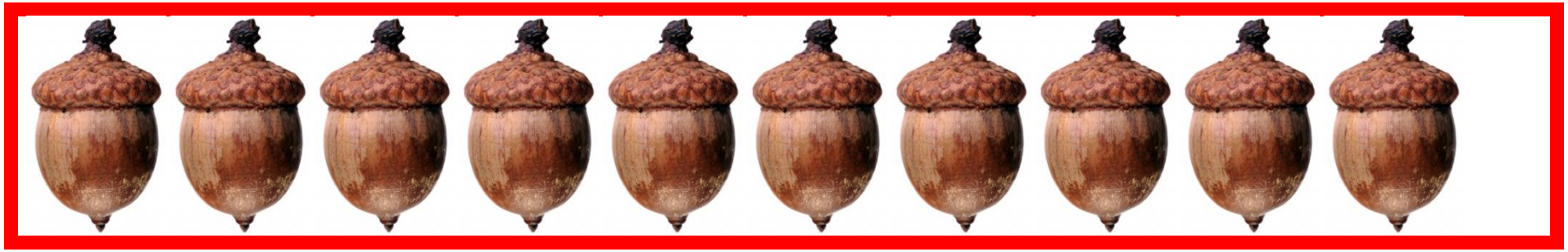

5e

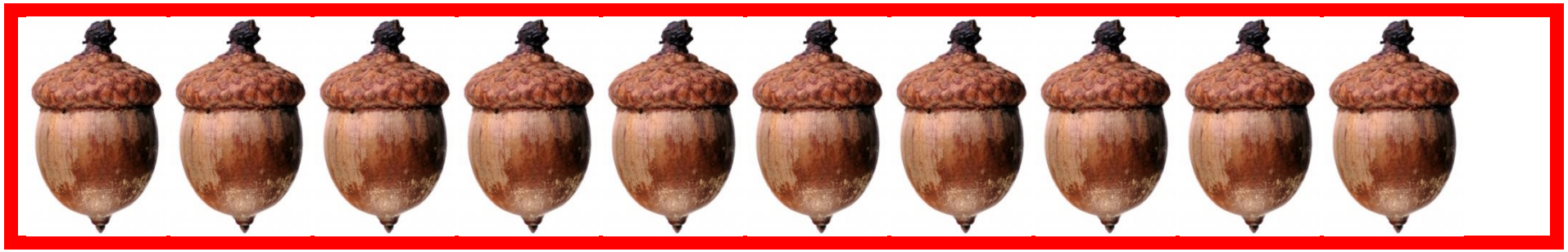

9e

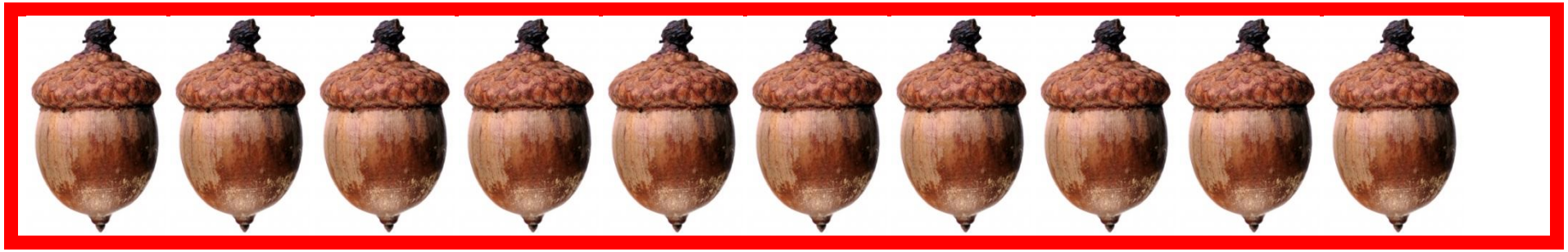

4e

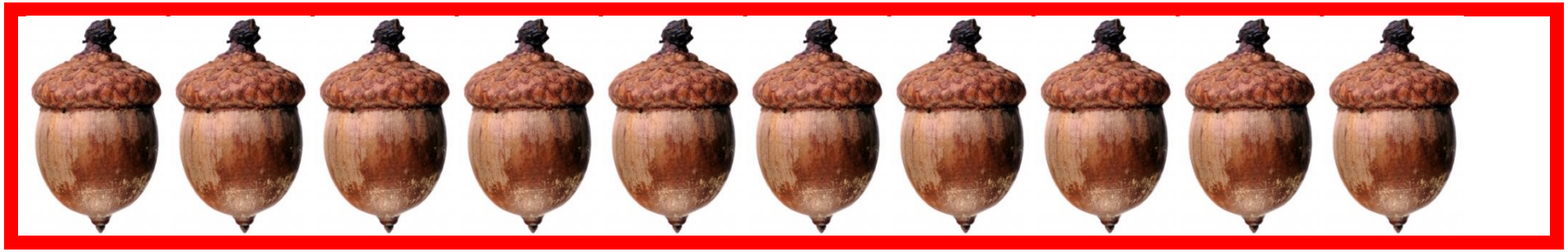

7e

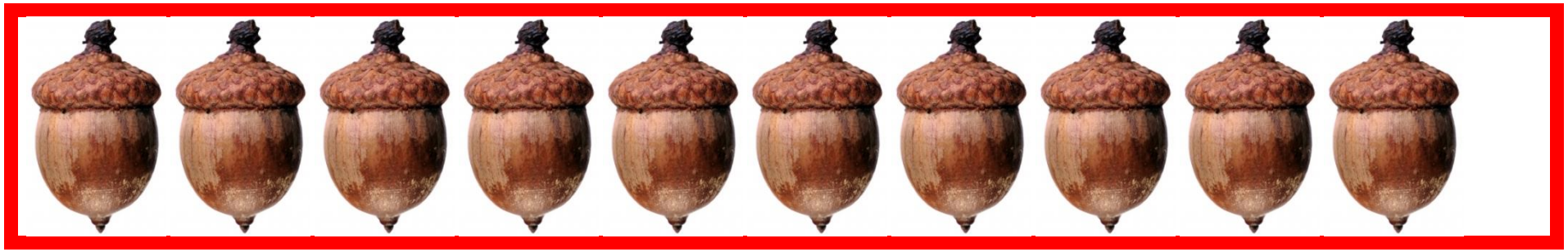

2e

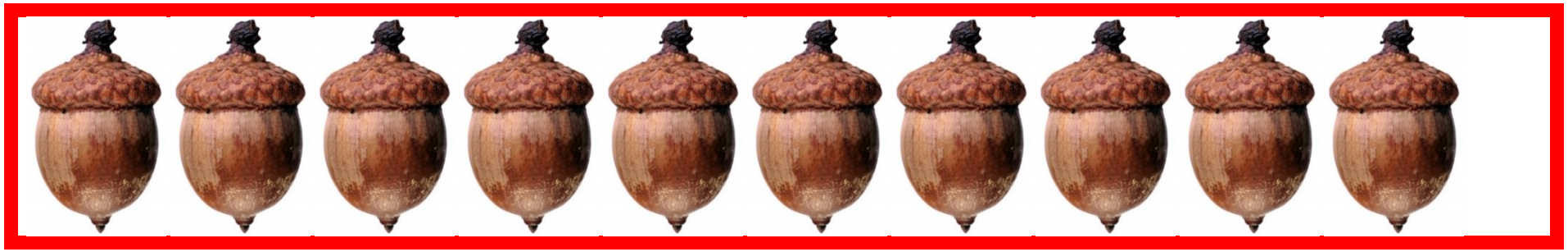

8e

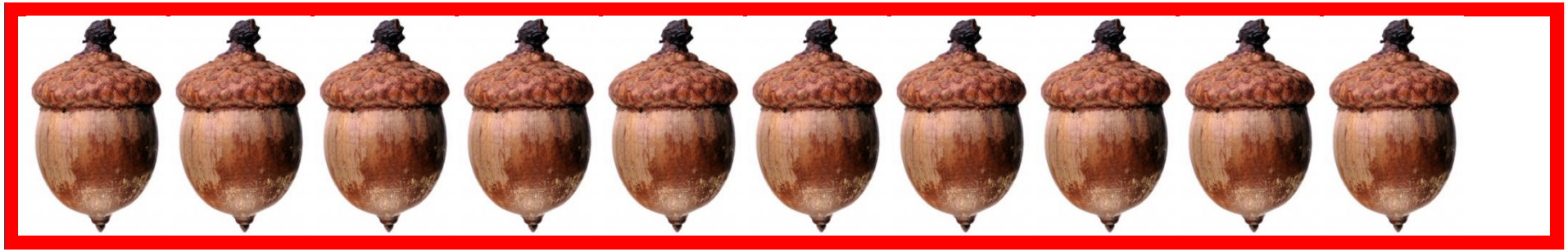

meeste en minste

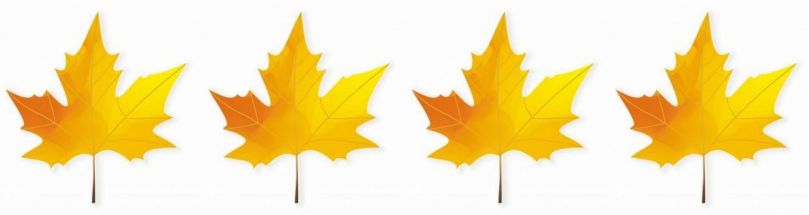

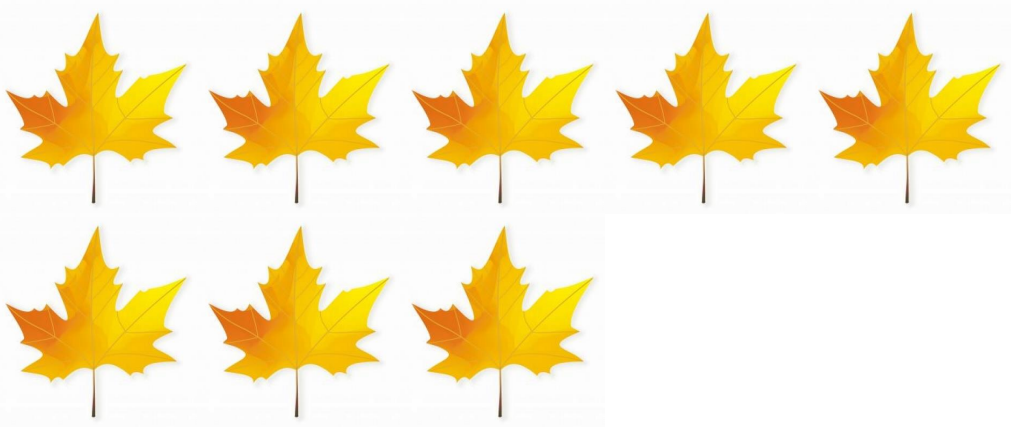

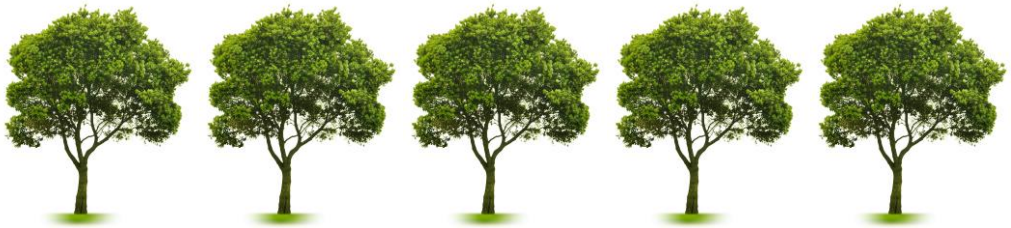

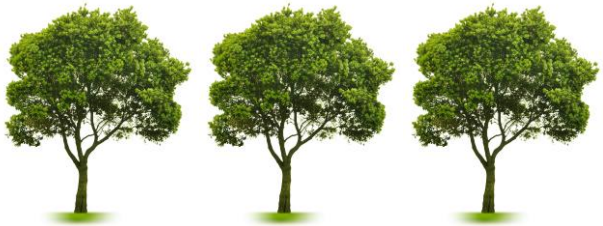

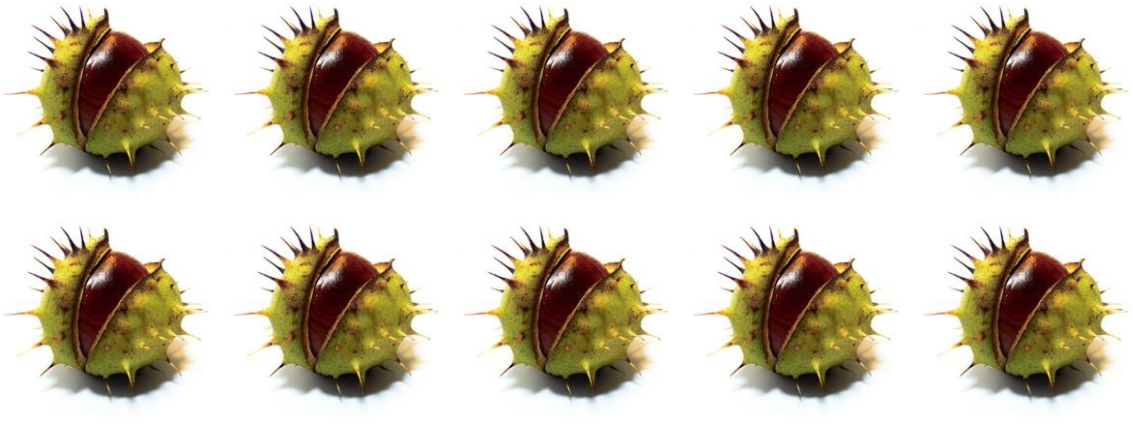

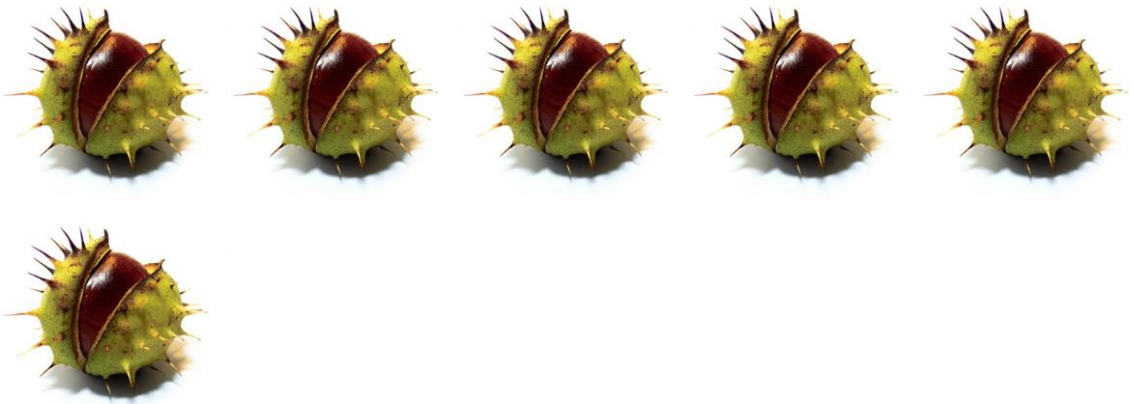

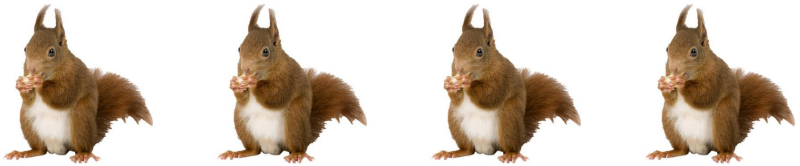

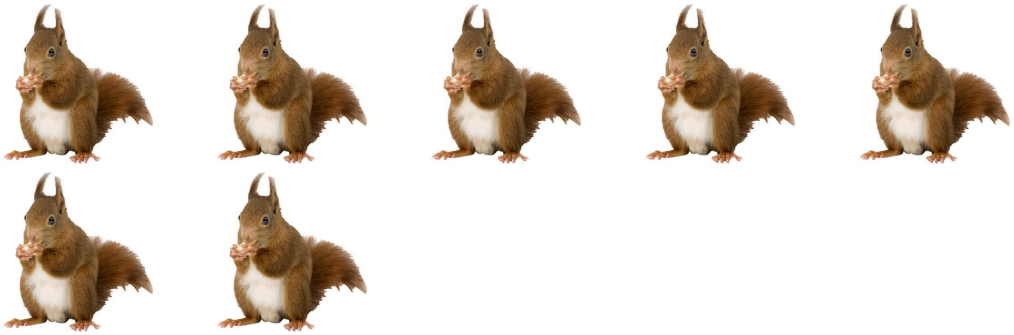

zoek dezelfde

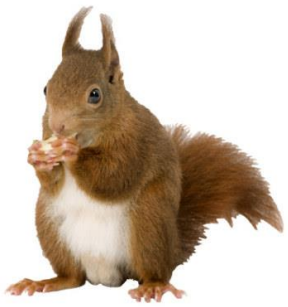

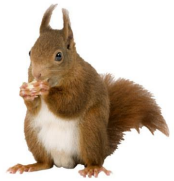

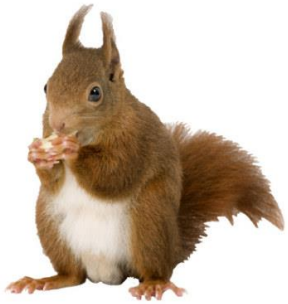

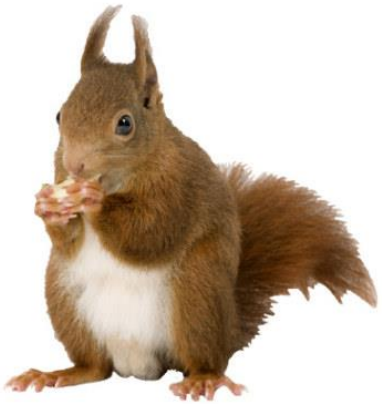

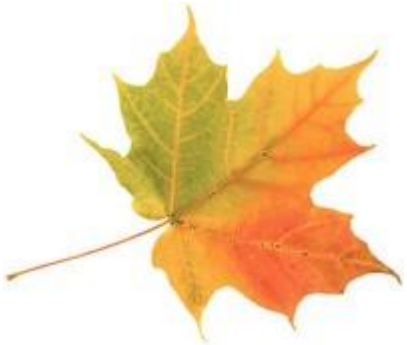

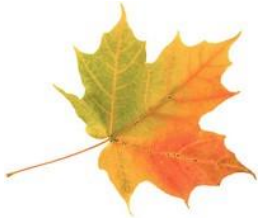

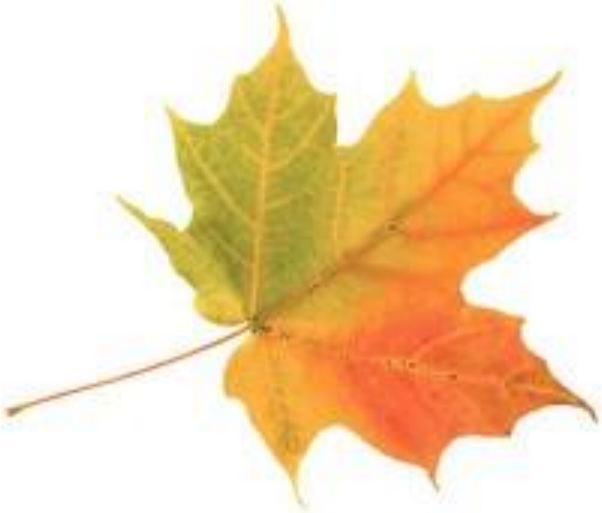

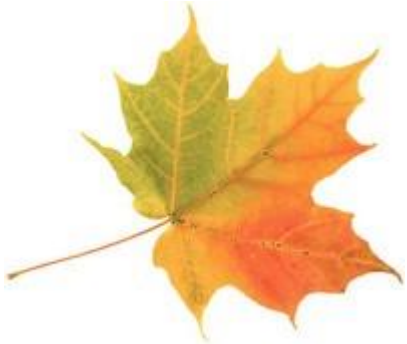

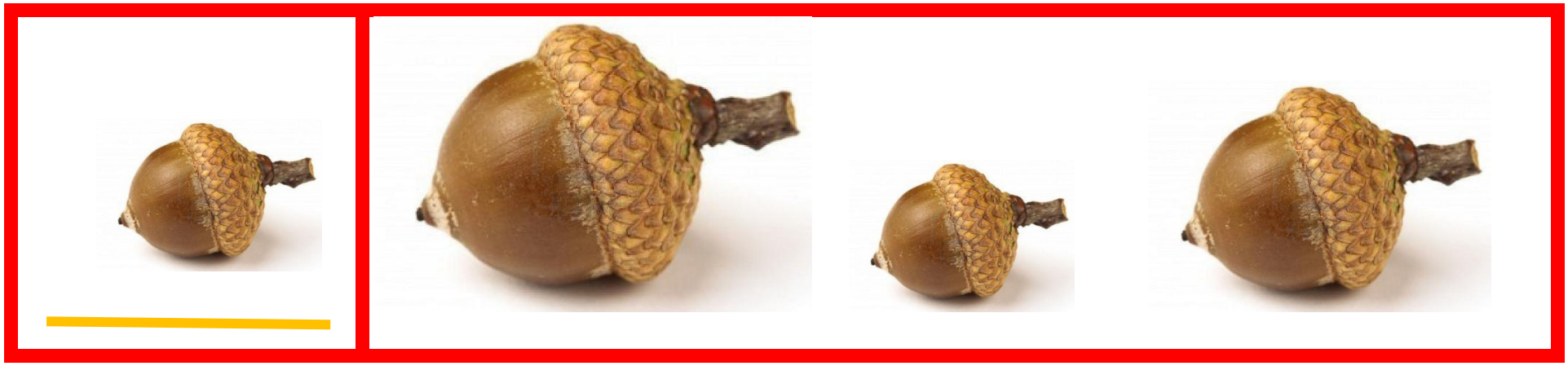