Welk cijfer ontbreekt er?

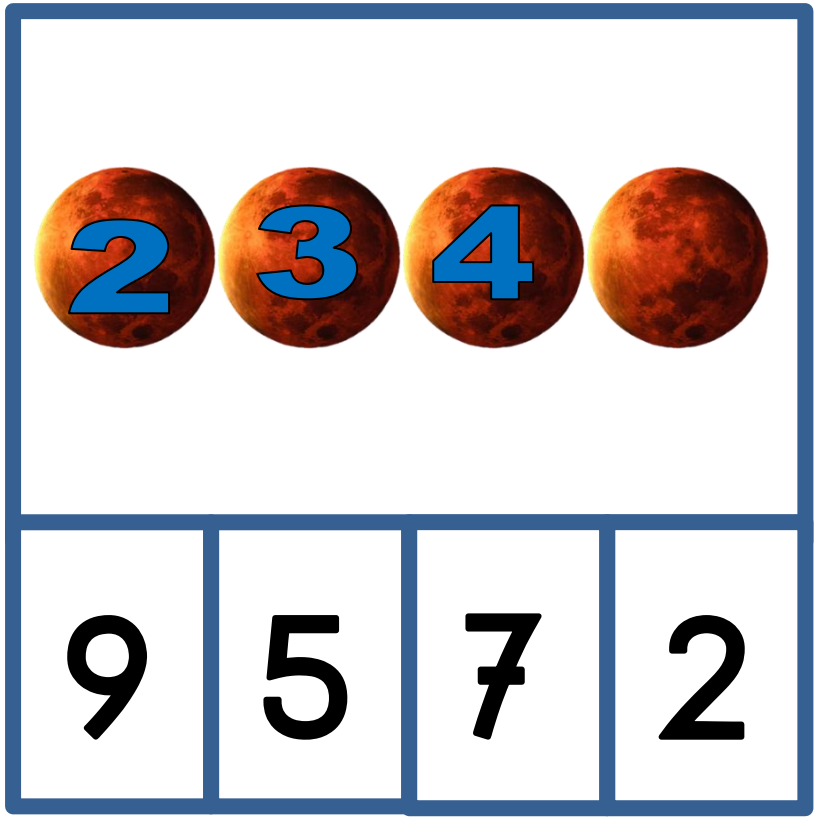

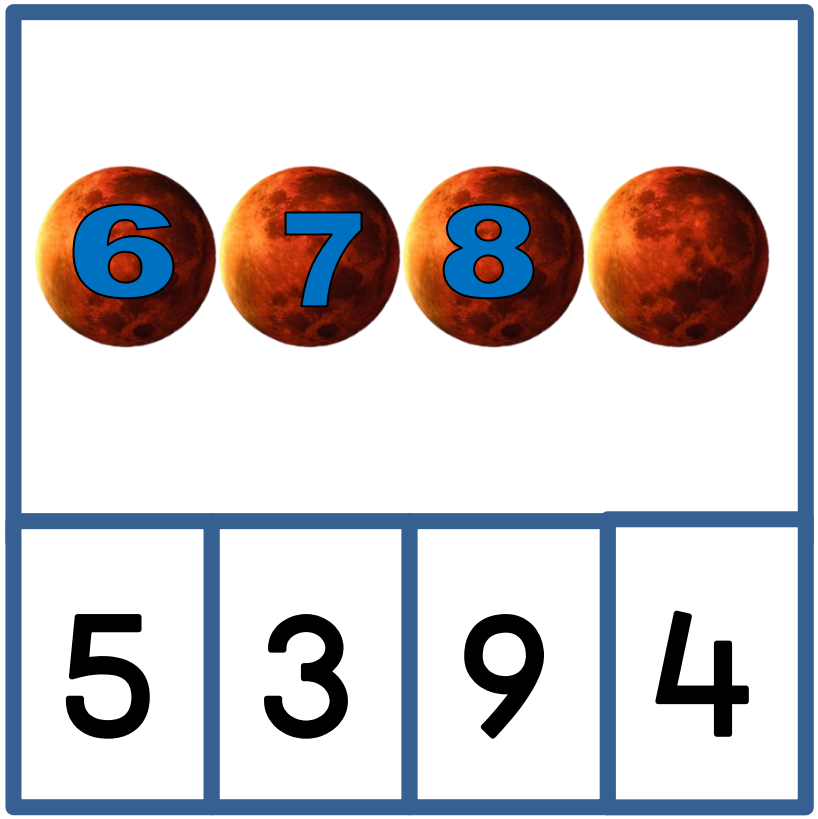

Welk cijfer ontbreekt er?

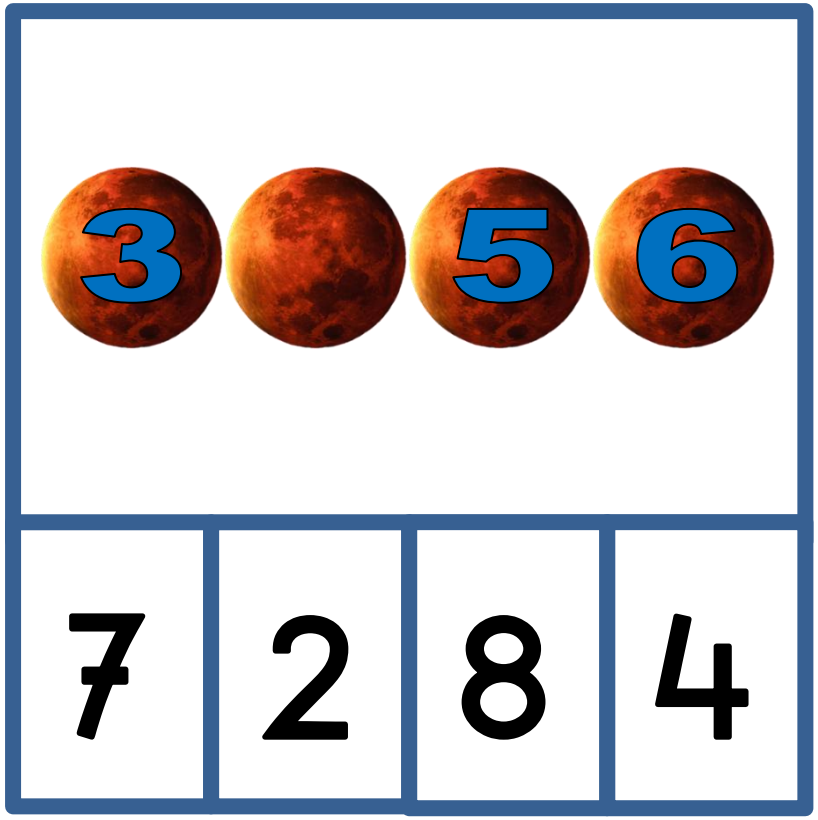

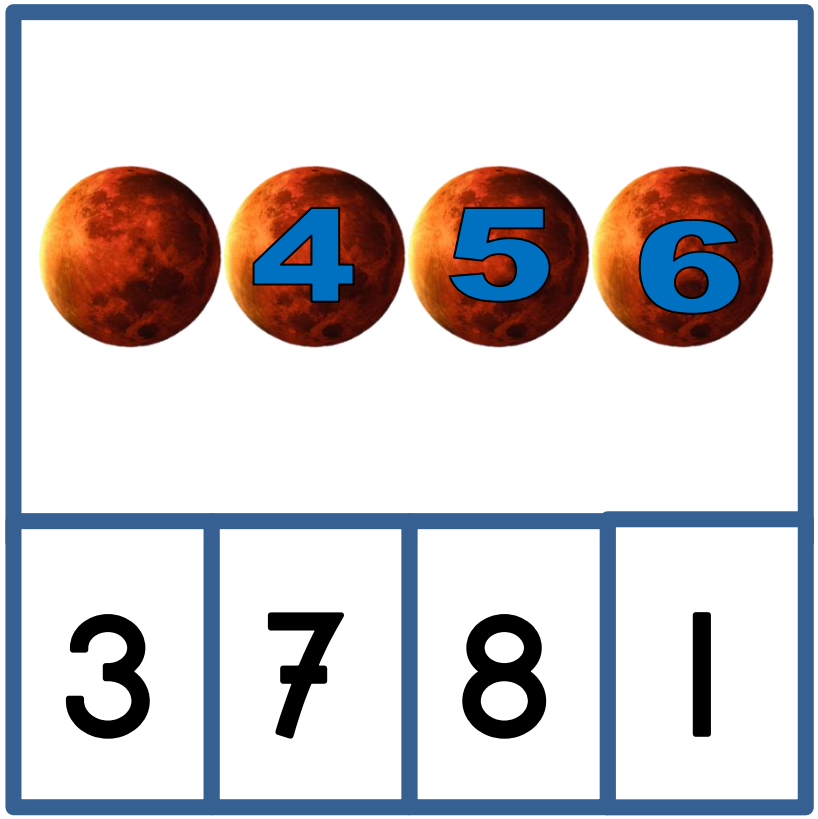

Welk cijfer ontbreekt er?

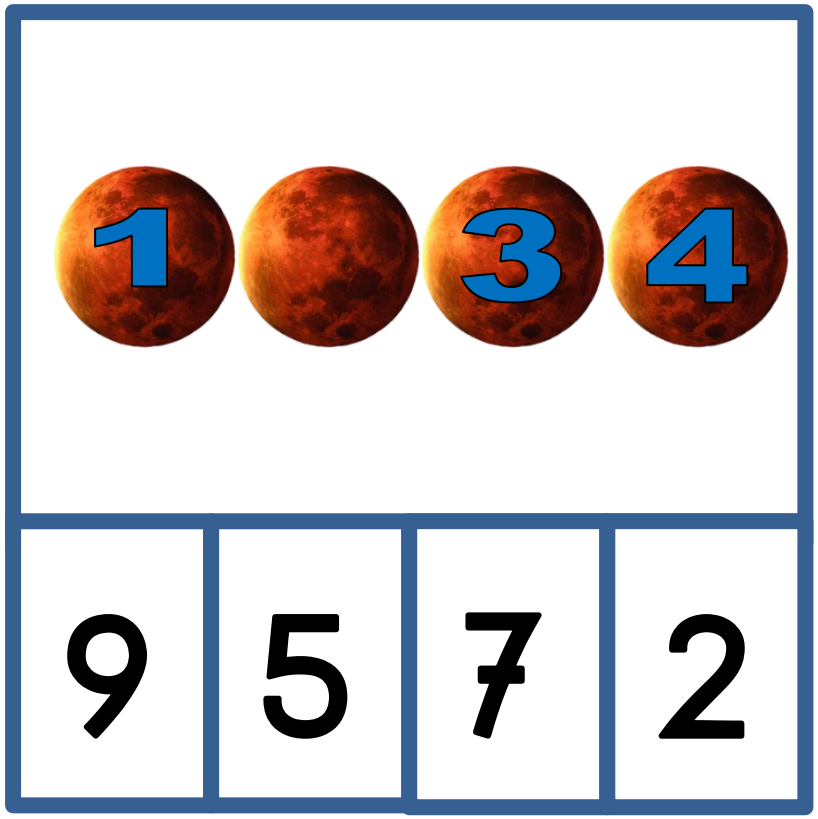

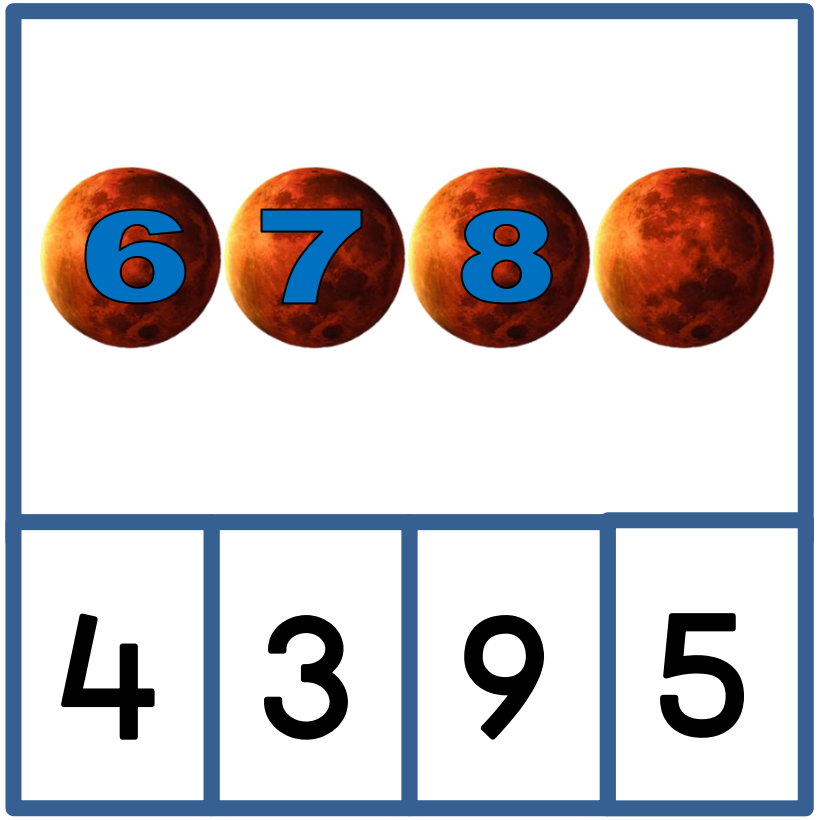

Welk cijfer ontbreekt er?

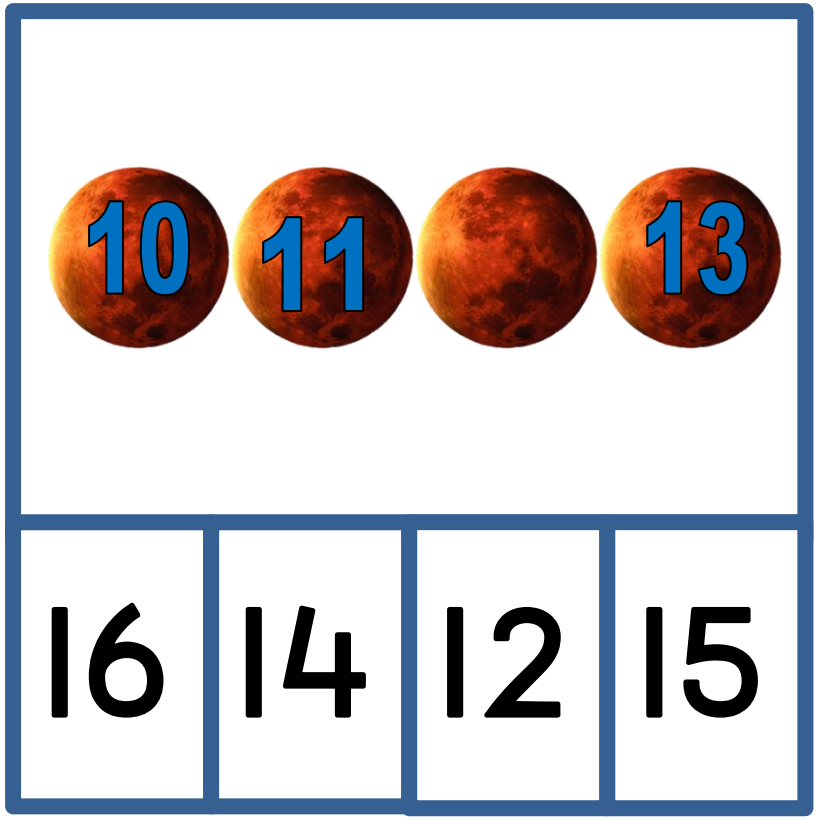

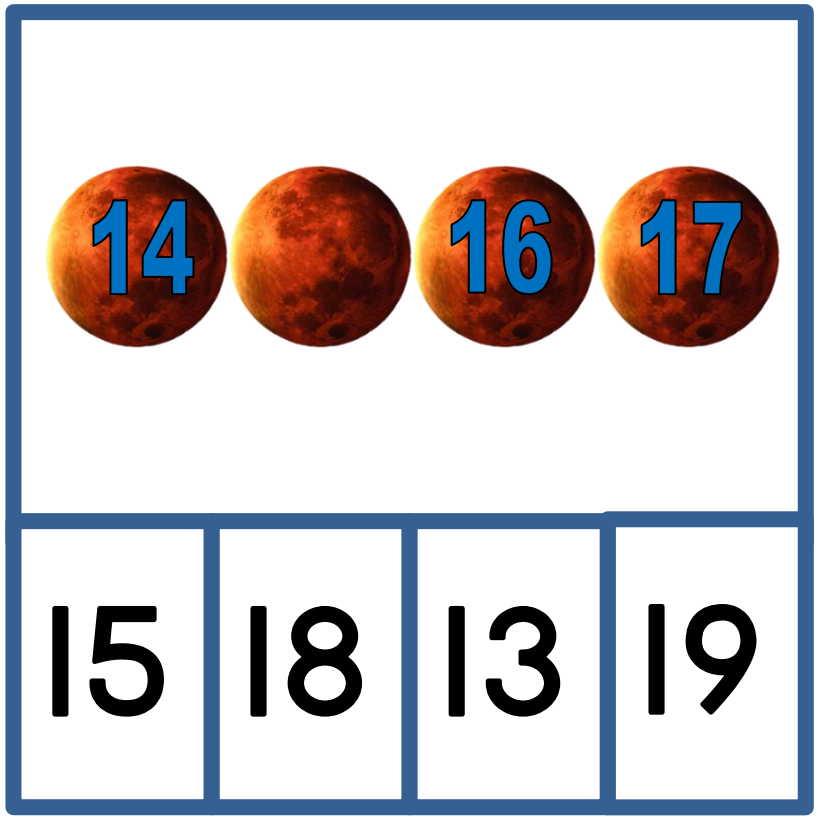

Welk cijfer ontbreekt er?

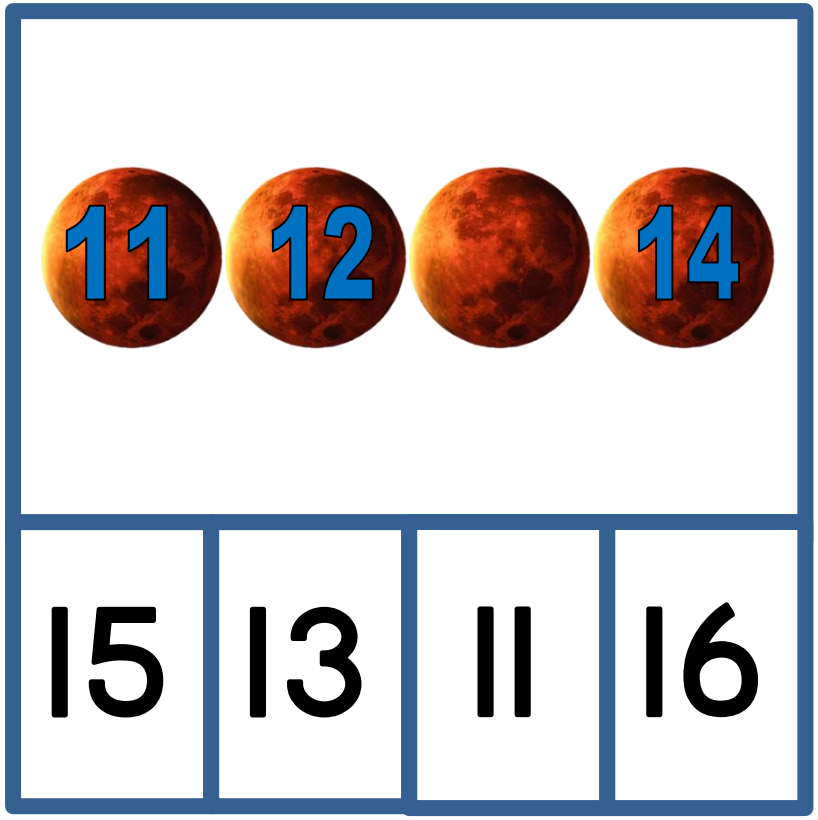

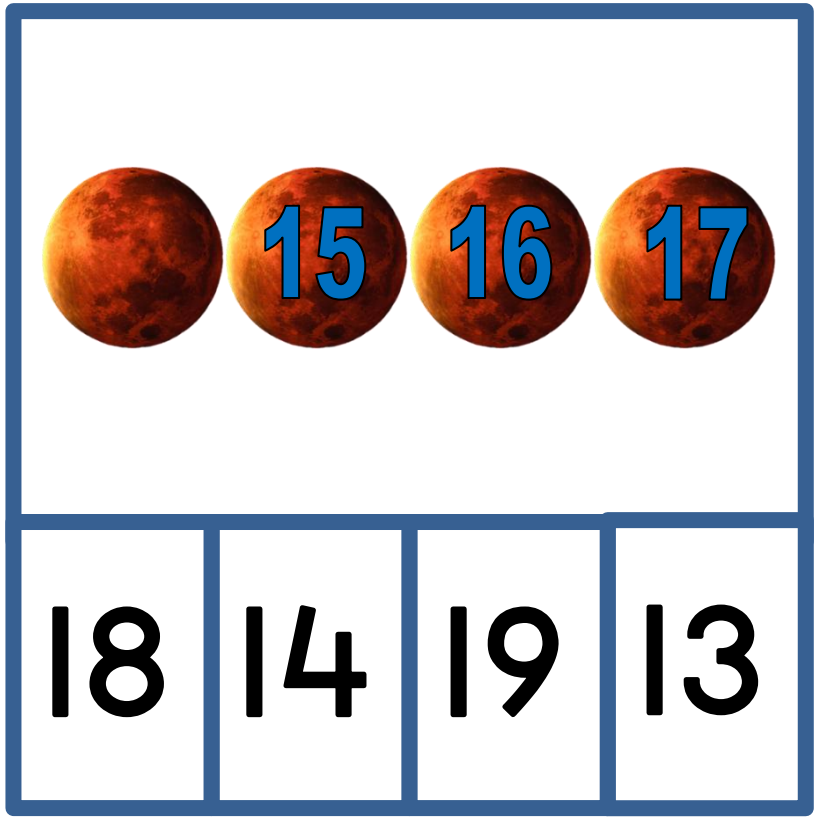

Welk cijfer ontbreekt er?

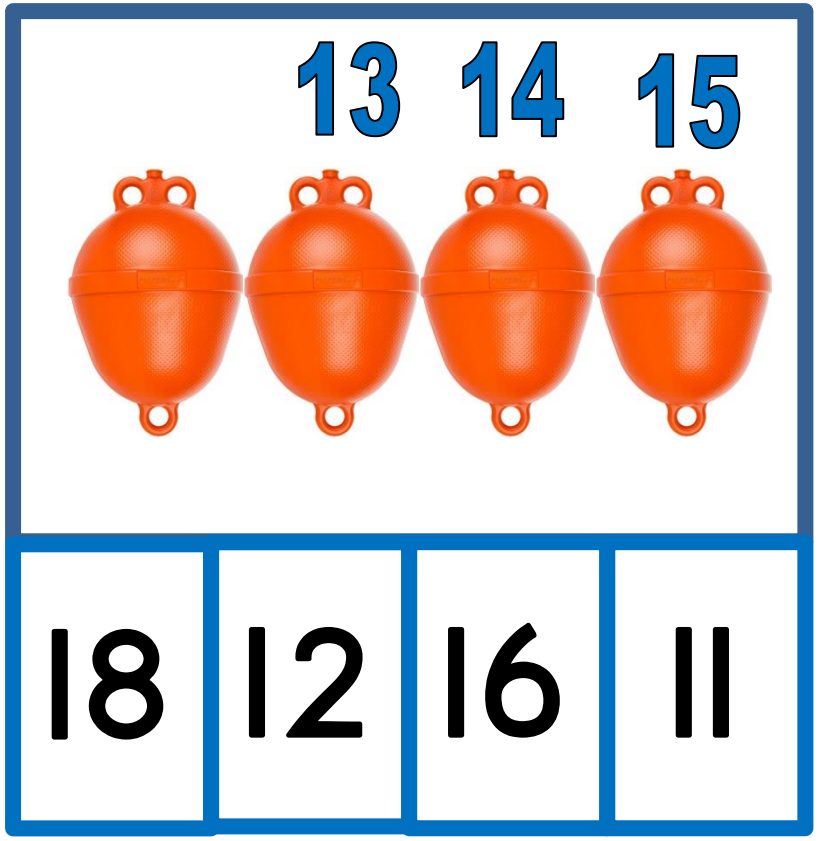

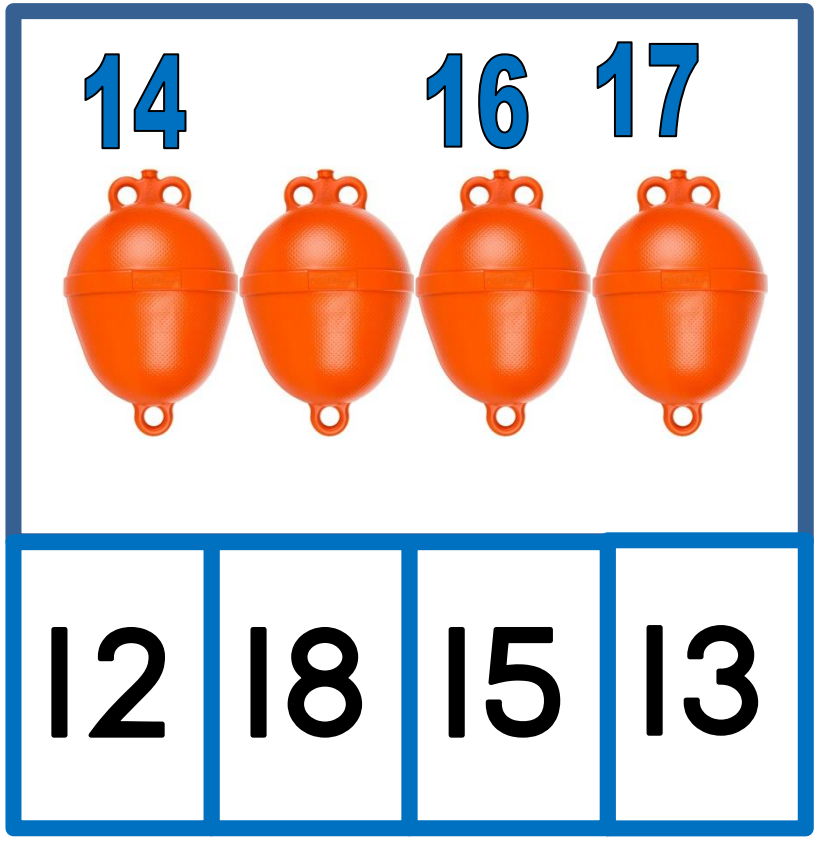