1.waar is een kroon teveel? wijs het plaatje aan

| | | |
|---|---|---|
| 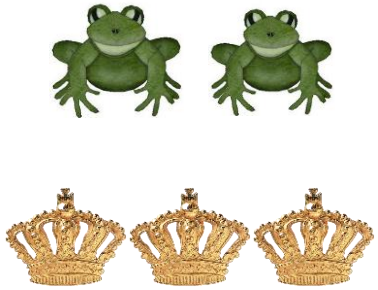 | 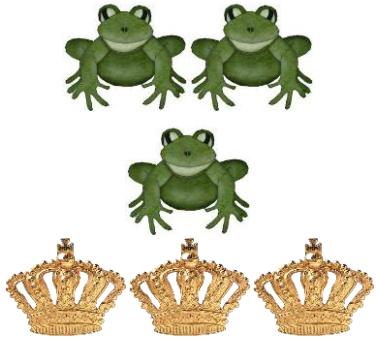 | 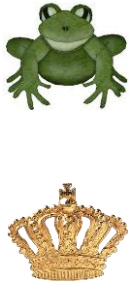 |
| | | |

2.waar is een kroon te weinig? wijs het plaatje aan

| | | |
|---|---|---|
| 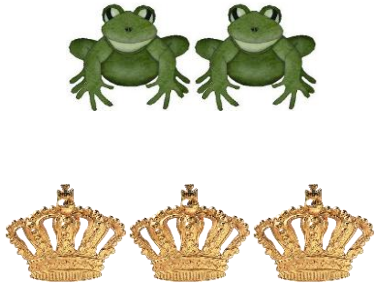 | 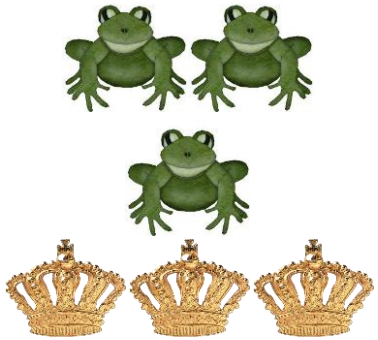 | 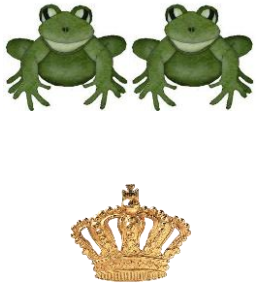 |
| | | |

3.waar zijn evenveel kronen als kikkers? wijs het plaatje aan

| | | |
|---|---|---|
| 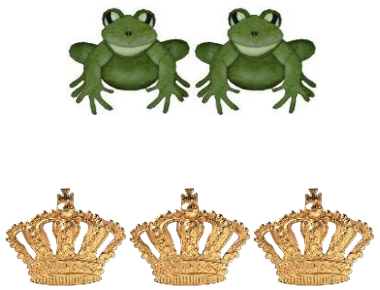 | 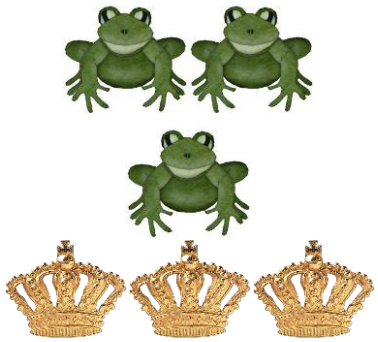 | 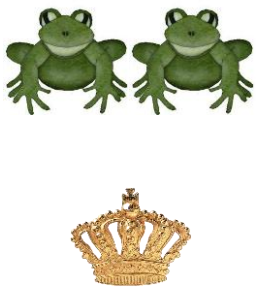 |
| | | |

4. waar is een bal teveel?

| | | |
|---|---|---|
| 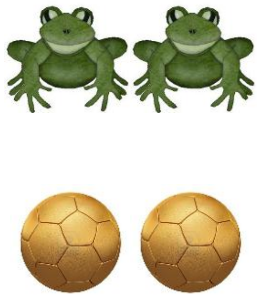 | 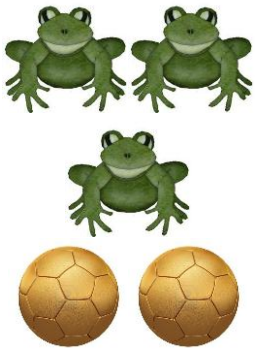 | 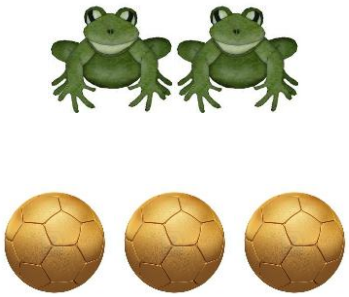 |
| | | |

5. waar is een bal te weinig?

| | | |
|---|---|---|
| 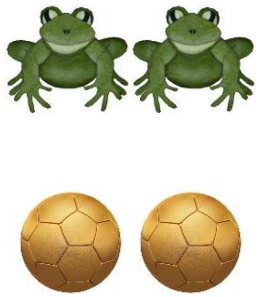 | 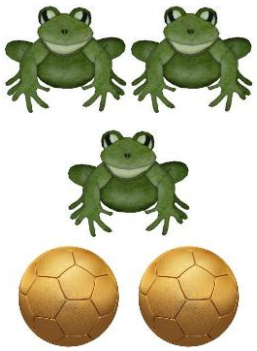 | 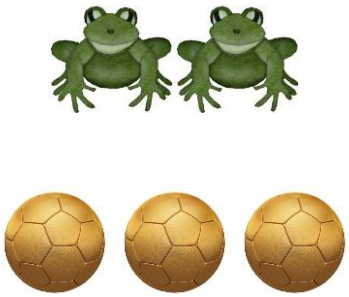 |
| | | |

6. waar zijn evenveel ballen als kikkers?

| | | |
|---|---|---|
| 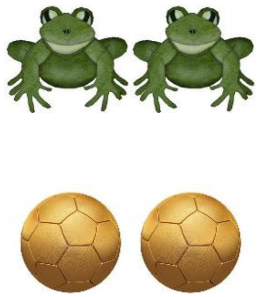 | 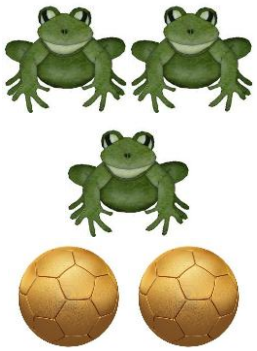 | 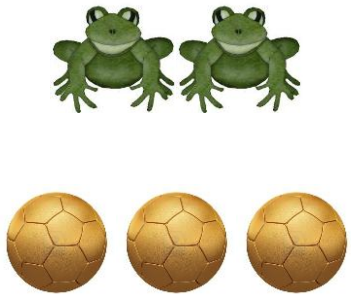 |
| | | |