opdracht: noem de buurgetallen -10

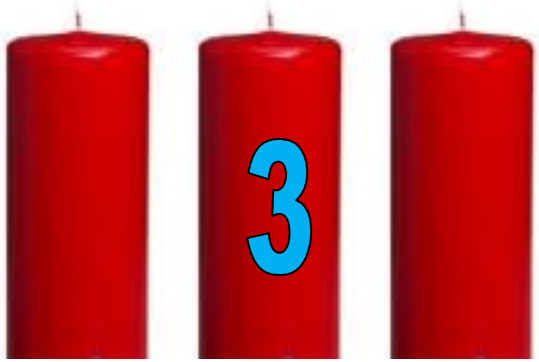

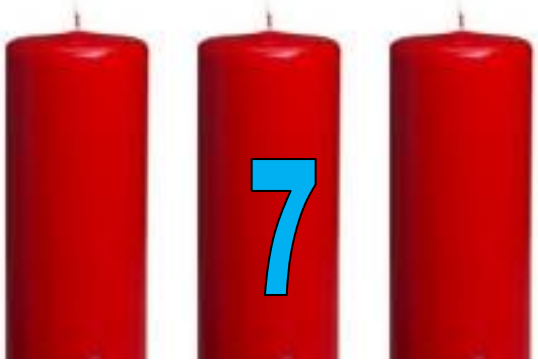

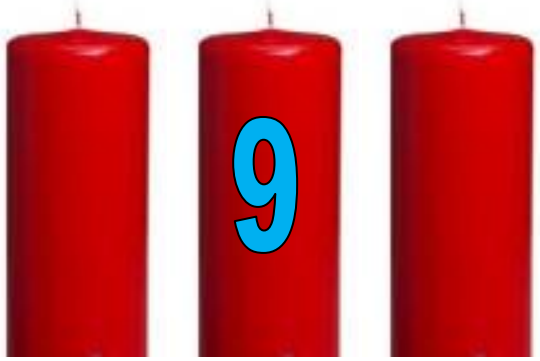
9

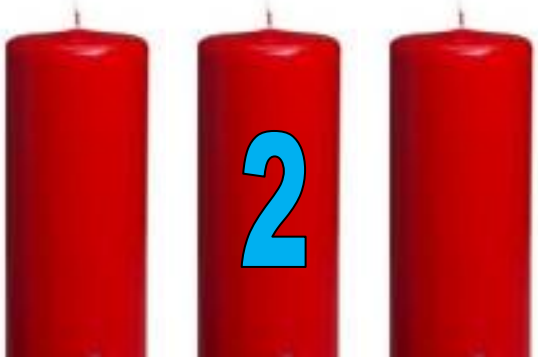
2

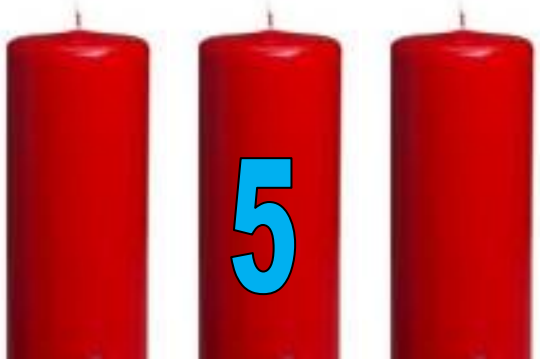
5

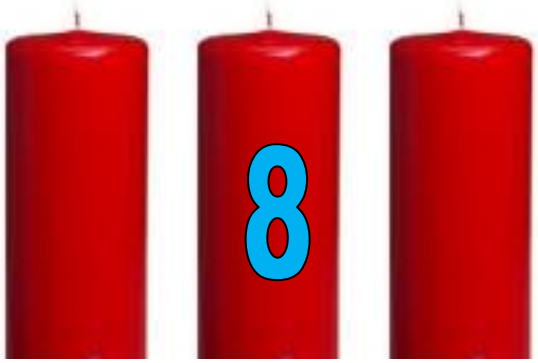
8

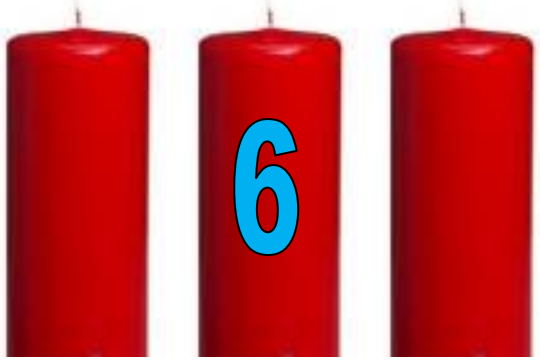
6

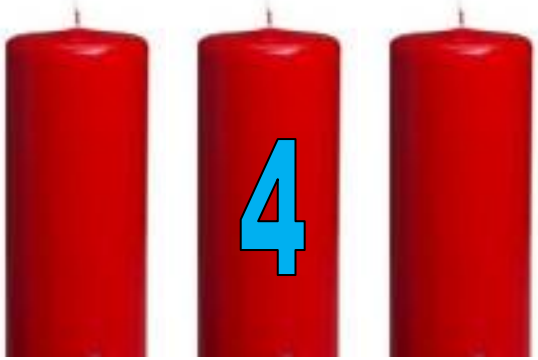
4

Opdracht: noem de buurgetallen -20

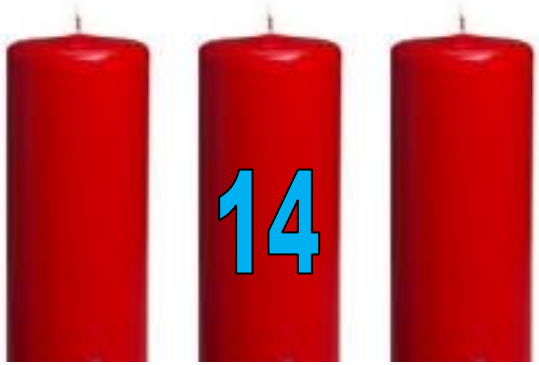

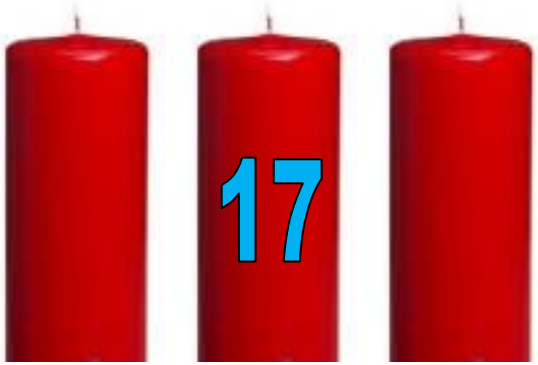

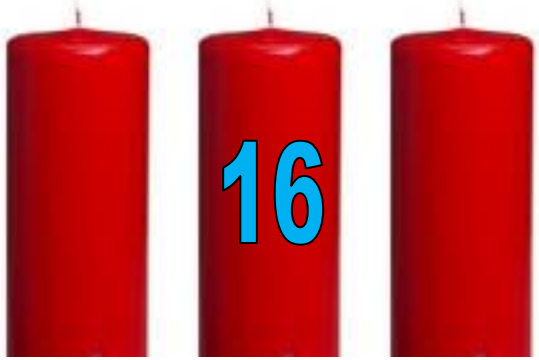
16

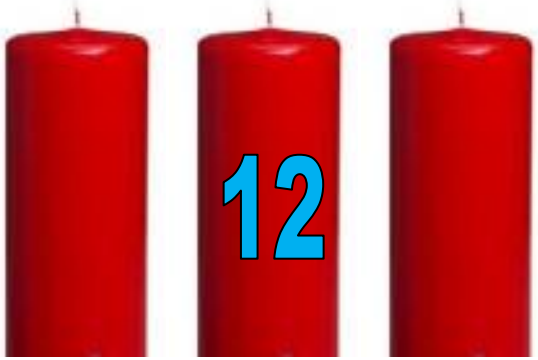
12

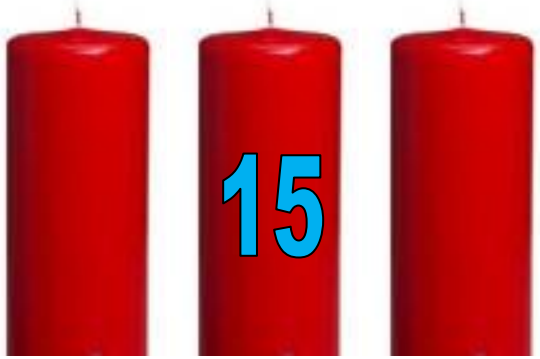
15

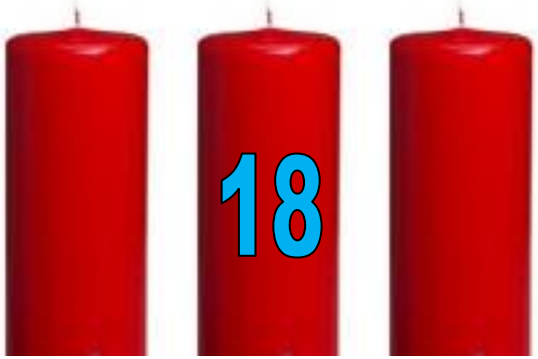
18

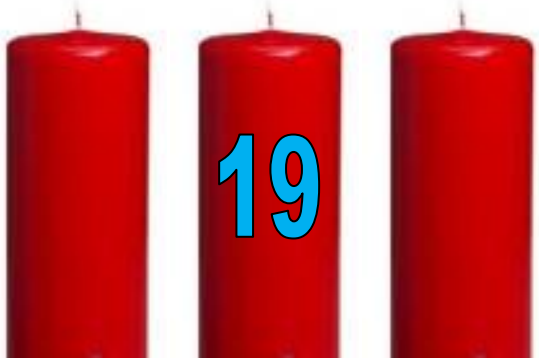
19

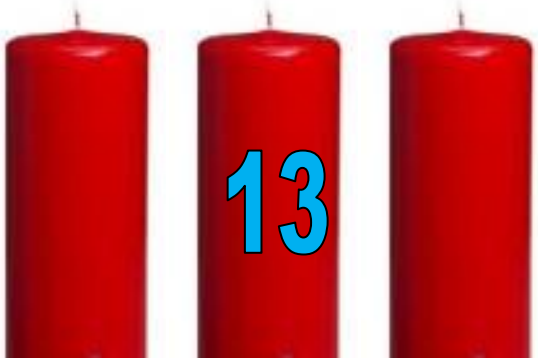
13

opdracht: wat komt er voor en er na

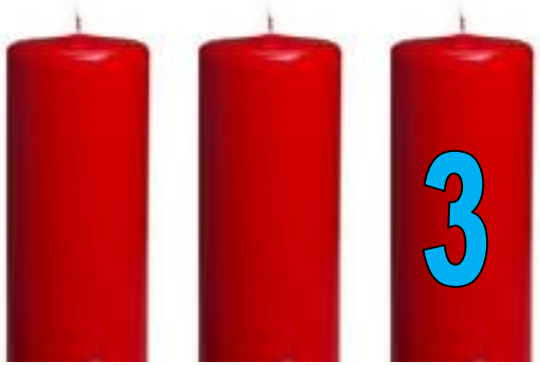

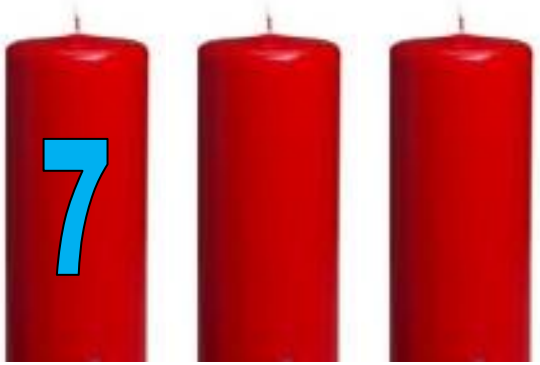

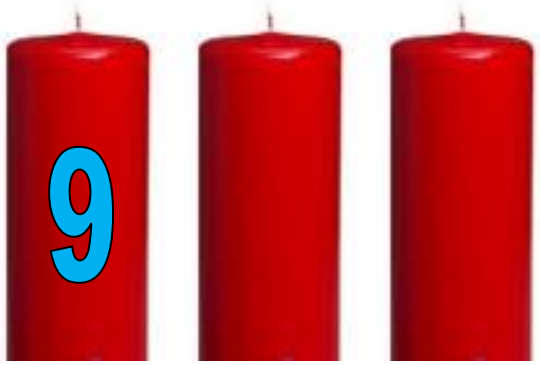
9

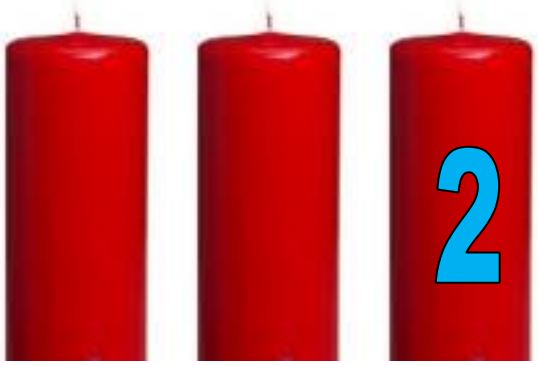
2

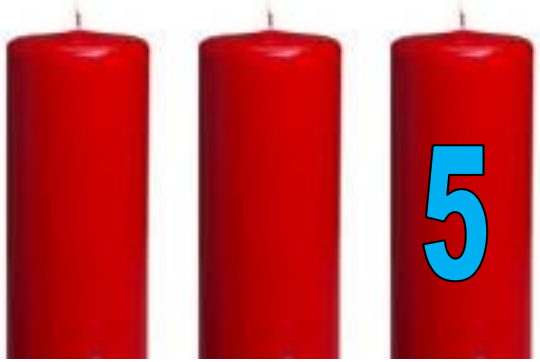
5

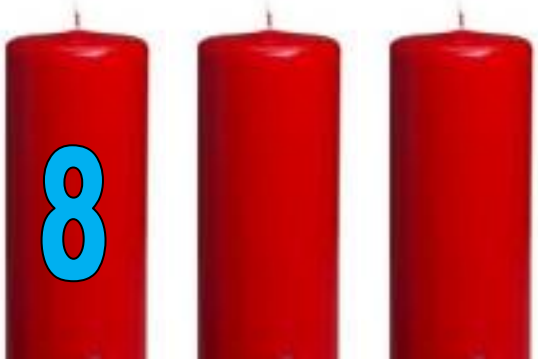
8

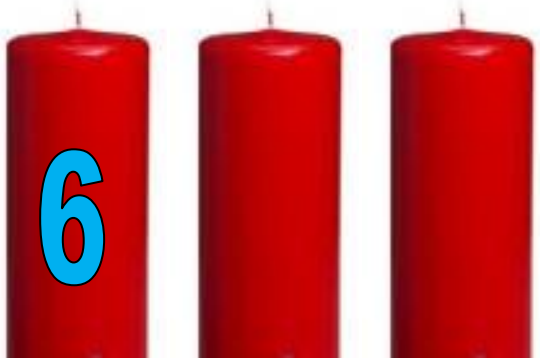
6

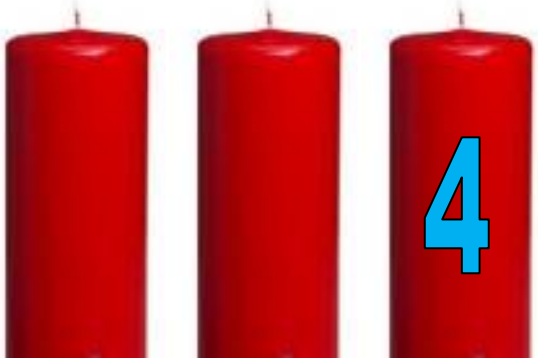
4

hoeveel kerstballen in de boom?

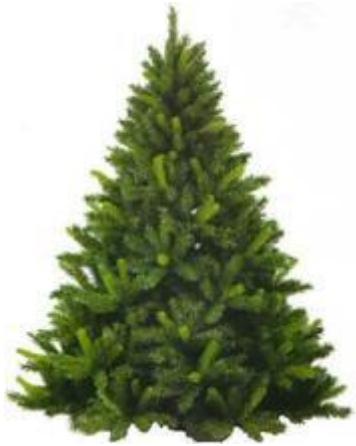

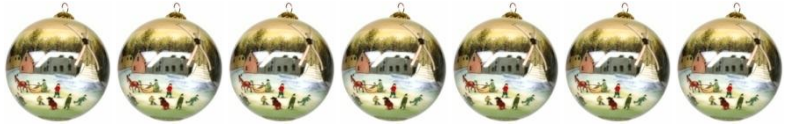

8

4

7

5

9

3

2

7

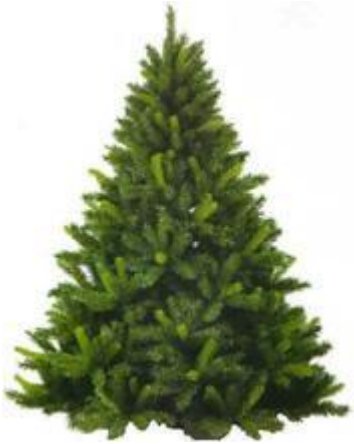

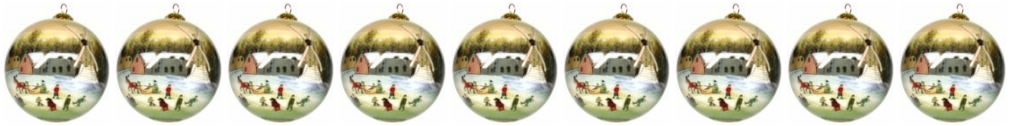

8

4

6

2

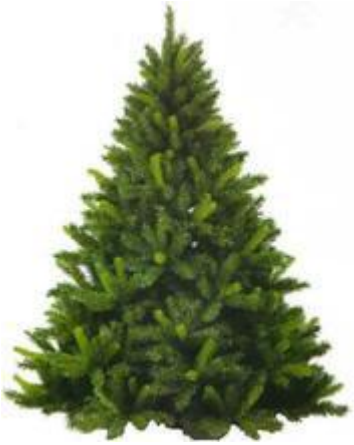

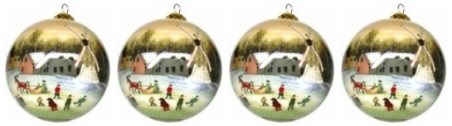

3

9

6

4

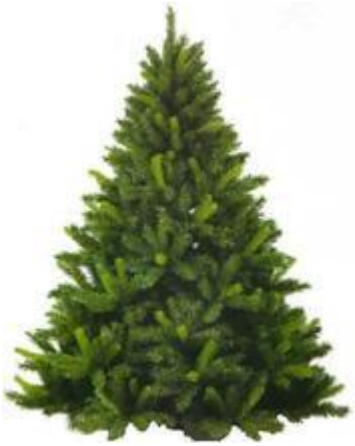

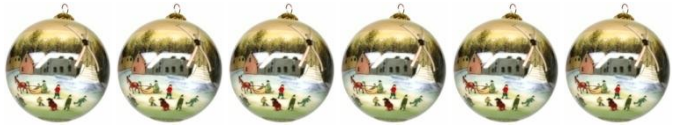

1

8

5

7

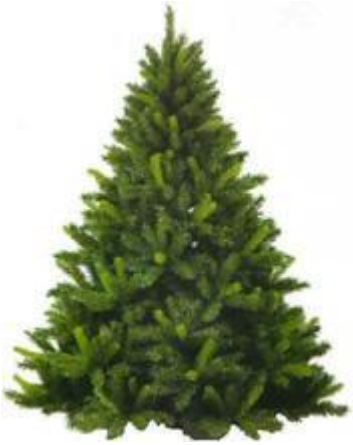

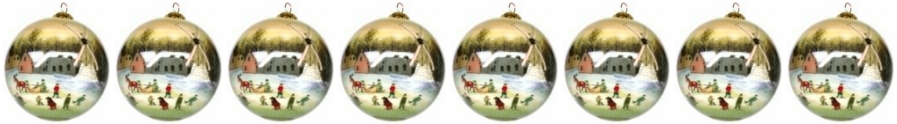

4

8

3

5

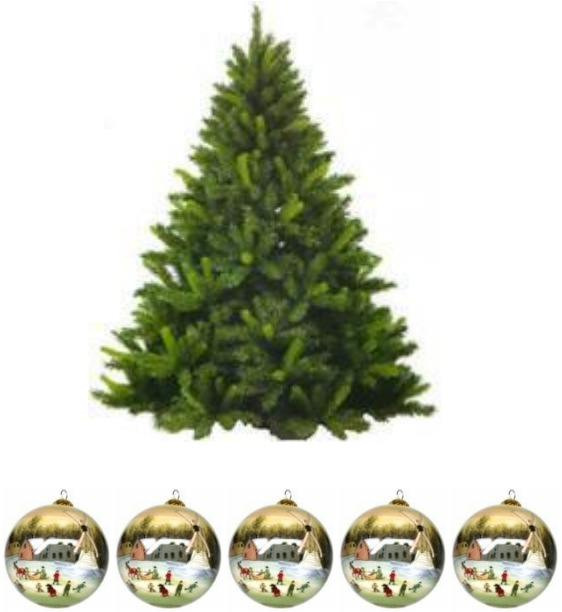

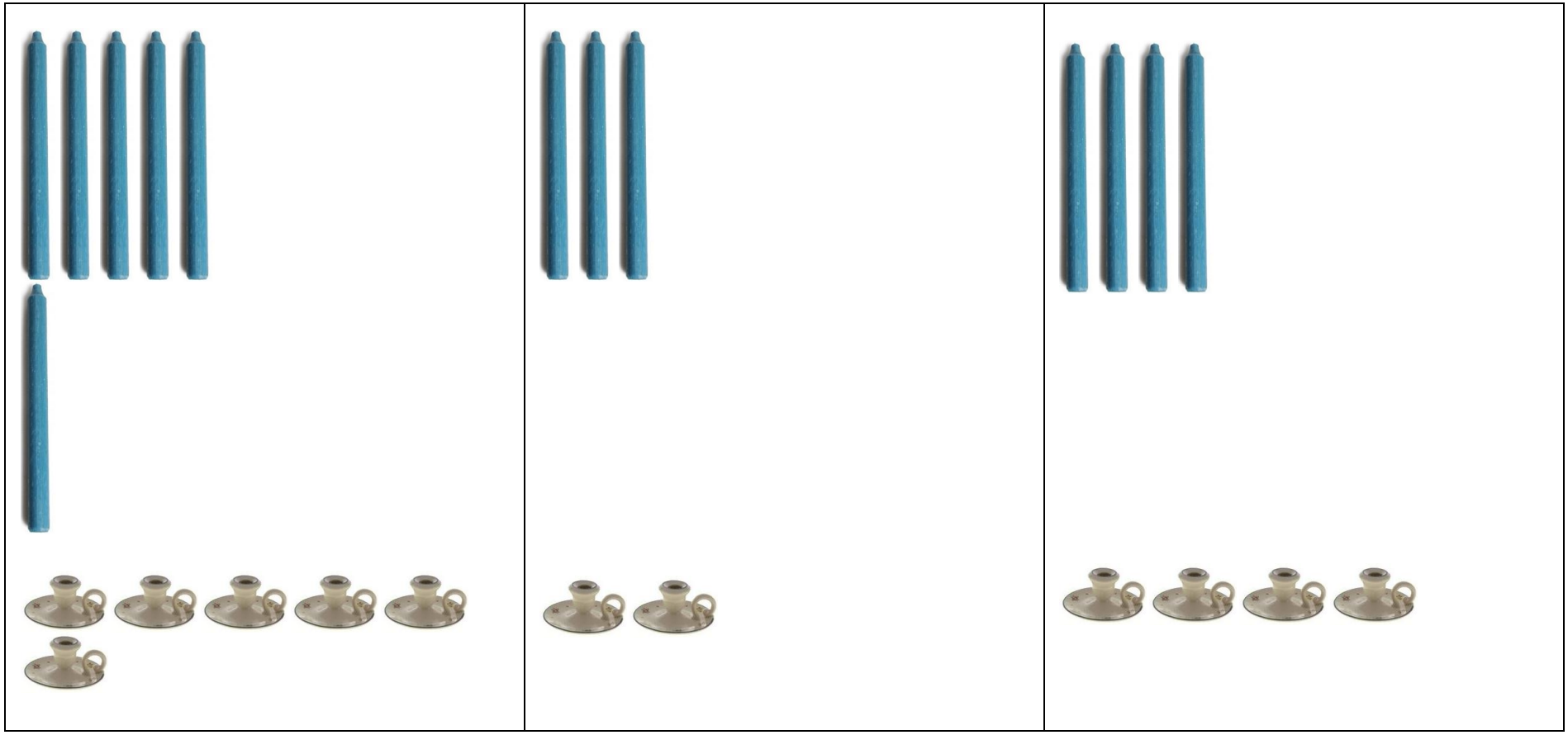

op elke stander hoort een kaars,
waar is een kaars teveel ?

waar is een kaars te weinig?

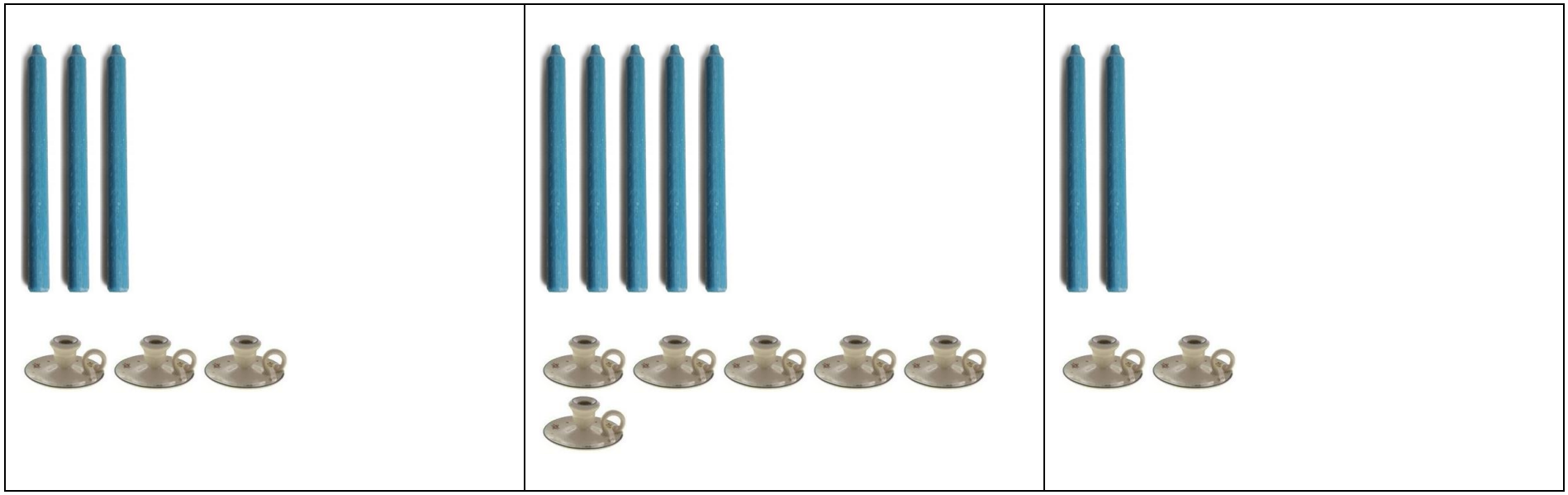

waar zijn evenveel kaarsen als standaards?

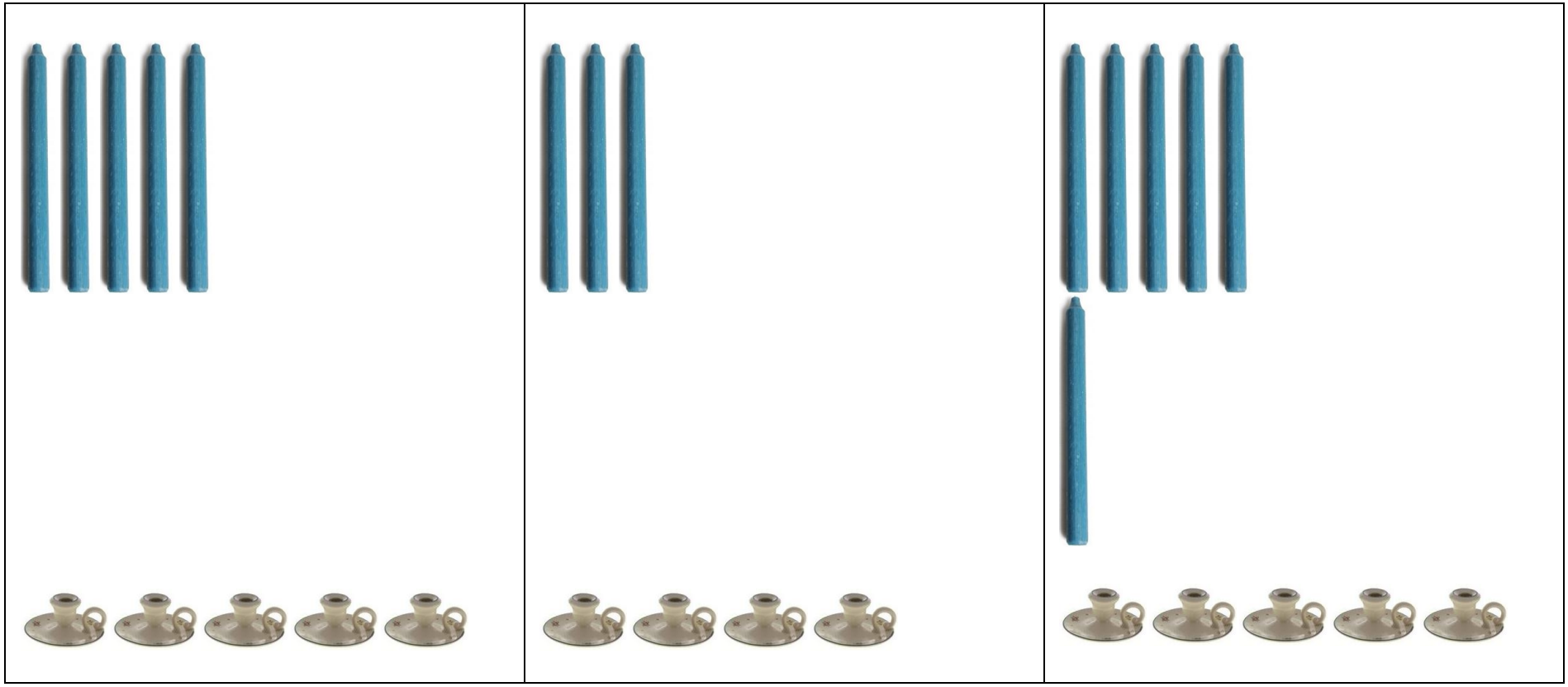

Wat is het kleinste getal

5	3	8

Wat is het grootste getal?

9	4	6

Waar liggen de ballen goed op een rij van klein naar groot?

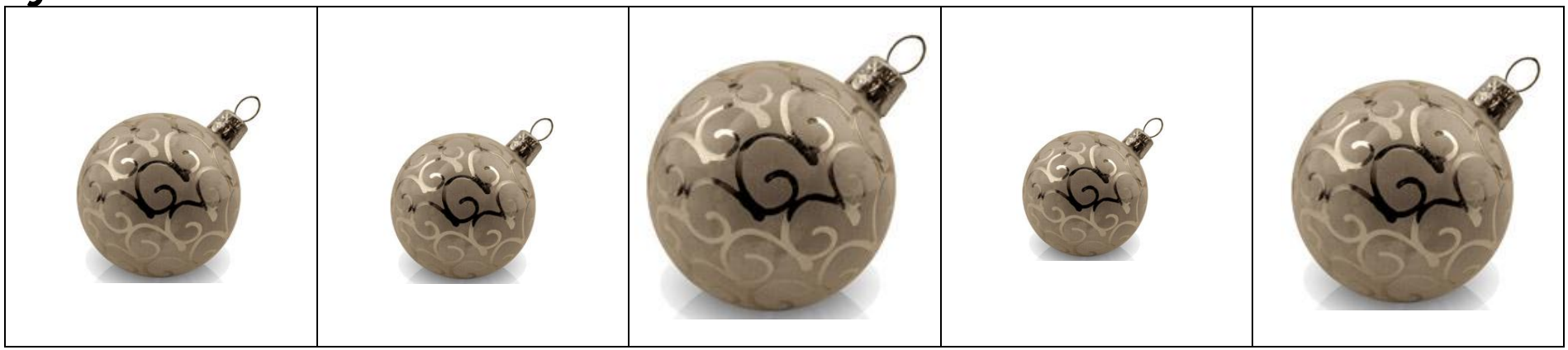

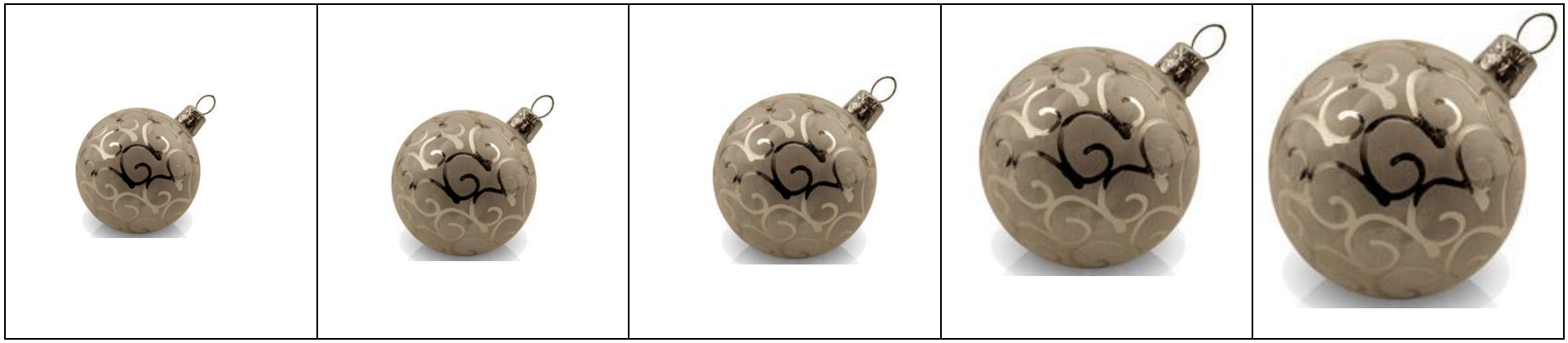

Waar staan de bomen goed op een rij van hoog naar laag?

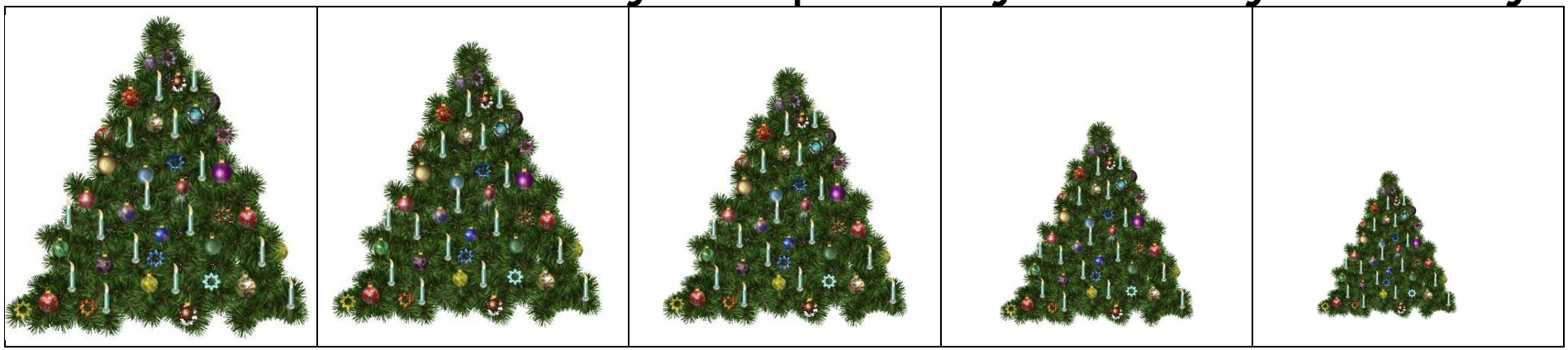

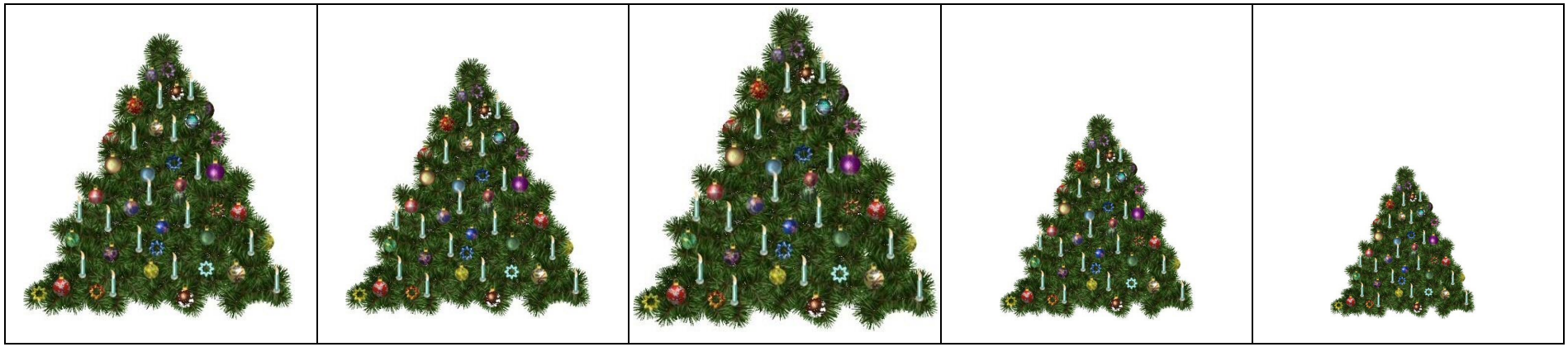

Waar staan de klokken goed op een rij van dik naar dun?

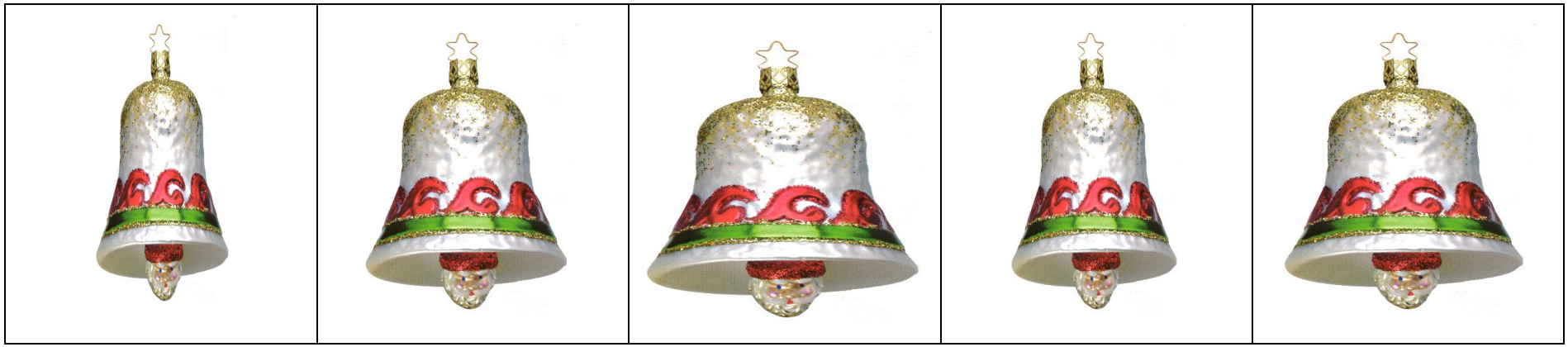

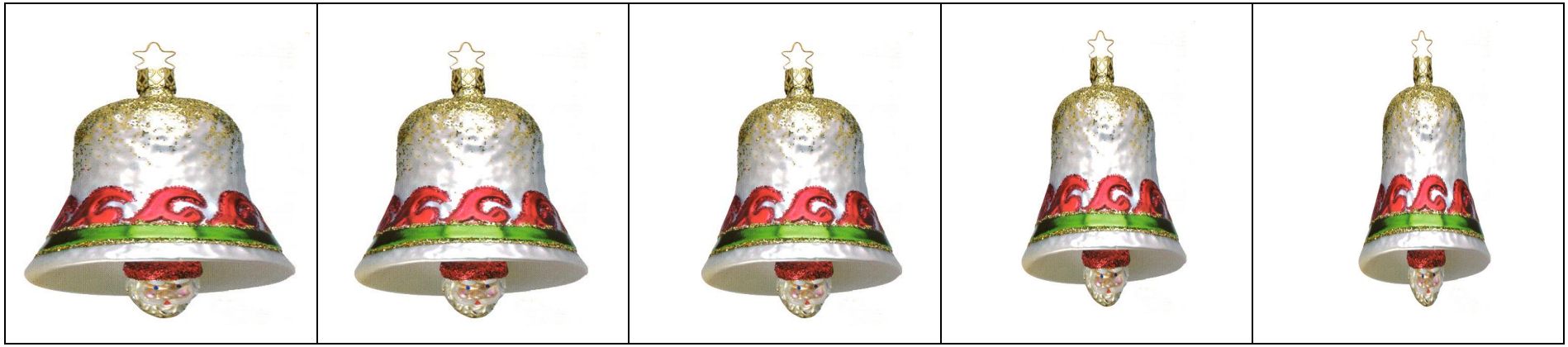

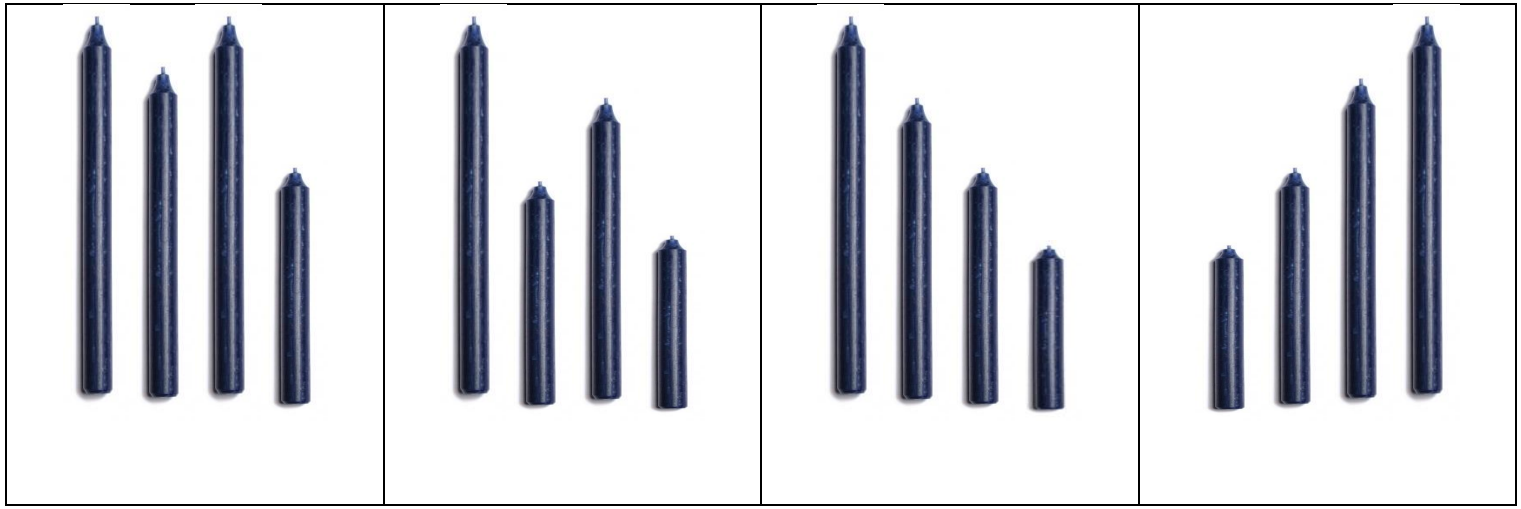

Waar staan de kaarsen goed op een rij van lang naar kort?